DENBORA-PASAK

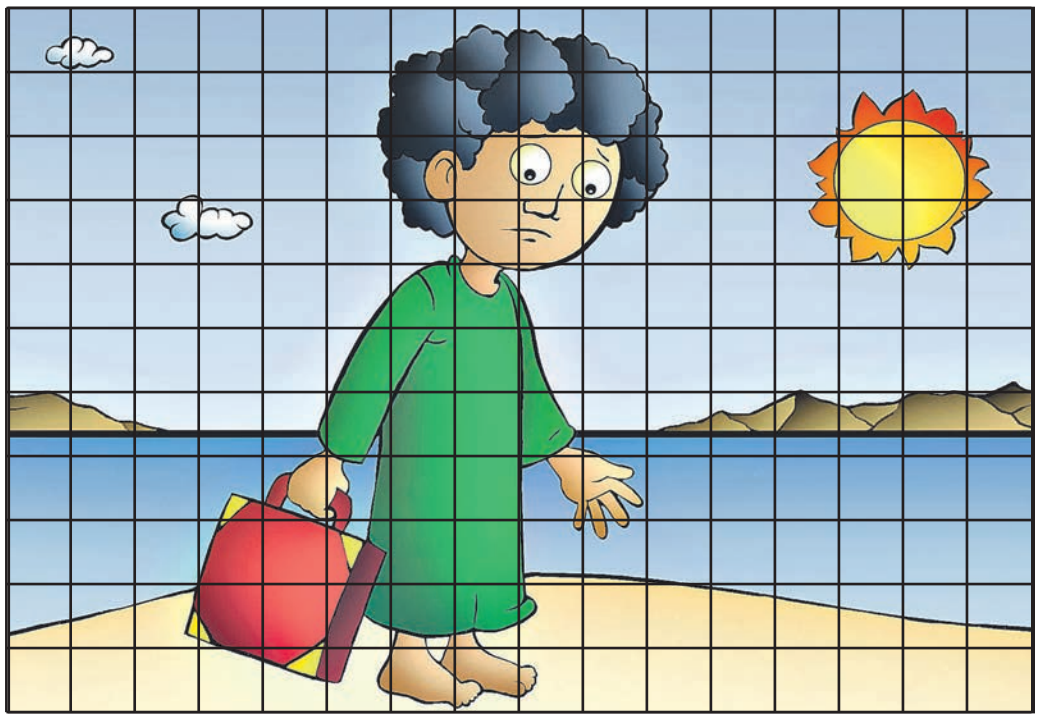

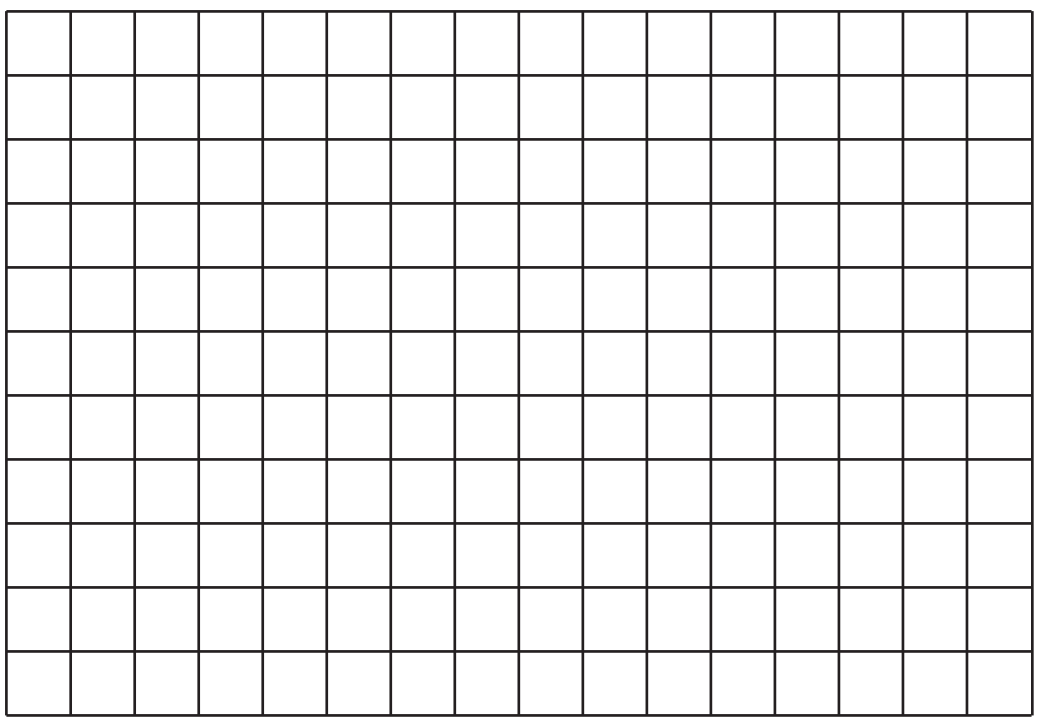

1.

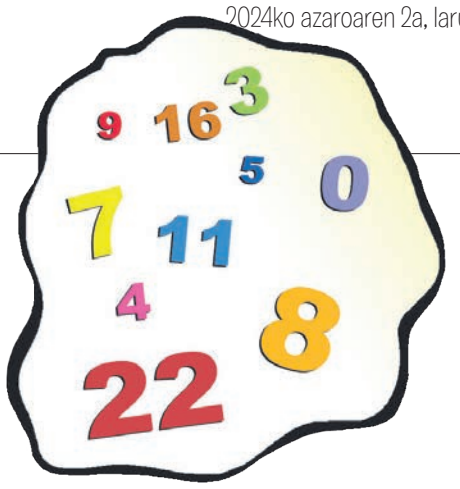

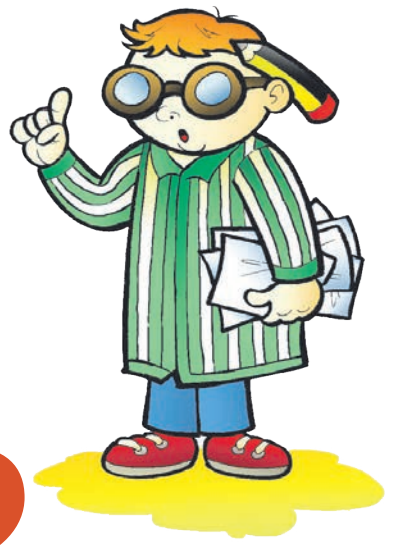

Kopiatu laukiz lauki. Mamadou Mediterraneotik Italiara iritsi da, eta Albania izango du hurrengo geralekua. Irudia eredutzat hartuta, **marraztu eta margotu hutsik dagoen laukian.**

2.

Matematikak. Asier eta Jone matematikako ariketak egiten ari dira. **Jar ezazu dagokion eragiketa ikurra hutsune bakoitzean.**

7 ◯ 8 ◯ 2 = 20

9 ◯ 3 ◯ 5 = 22

6 ◯ 4 ◯ 7 = 17