DENBORA-PASAK

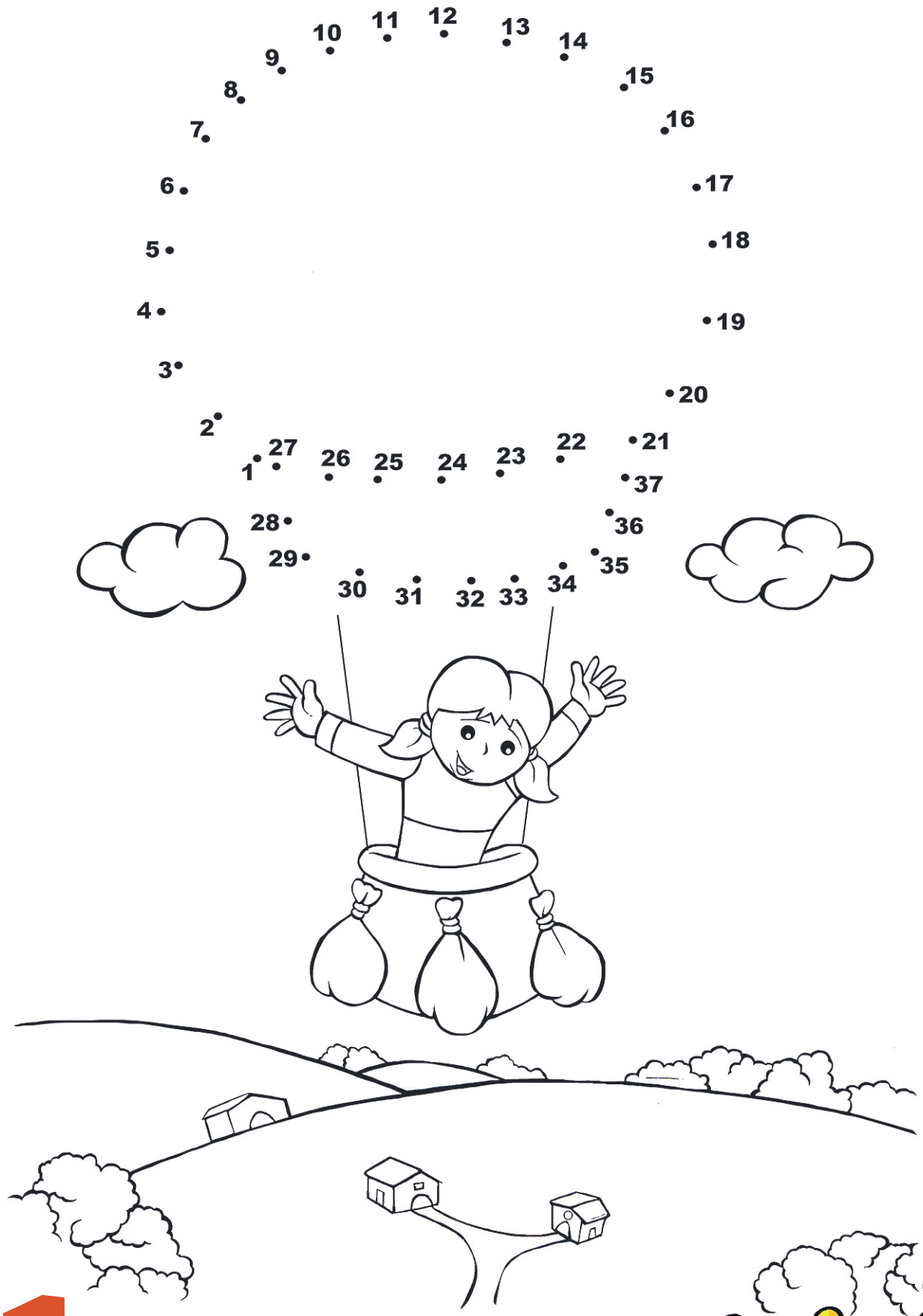

1.

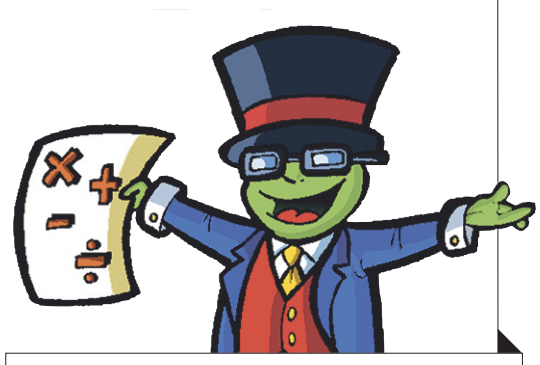

Lotu puntuak. Globo aerostatikoak gustatzen al zaizkizu? Zenbakiei jarraituz gero, **halako baten irudia osatu ahal izango duzu.**

2.

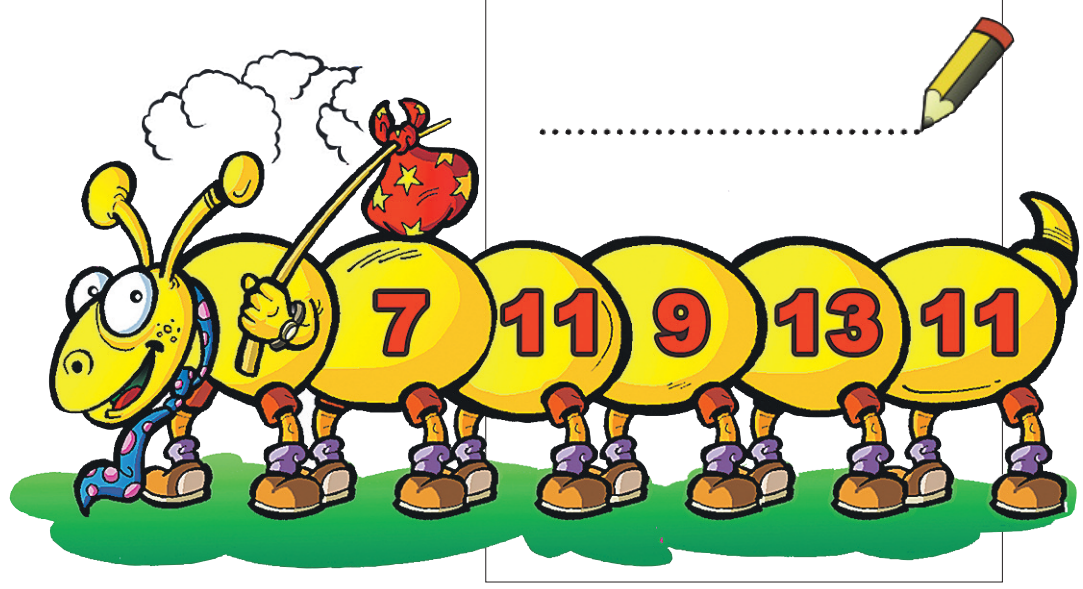

Zenbakien segida. Ehunzangoak zure laguntza behar du eragiketa matematiko bat egiteko. Zein da segida honen hurrengo zenbakia? **Ez egin tranparik, eta kalkulatu kalkulagailua erabili gabe.**

.....