DENBORA-PASAK

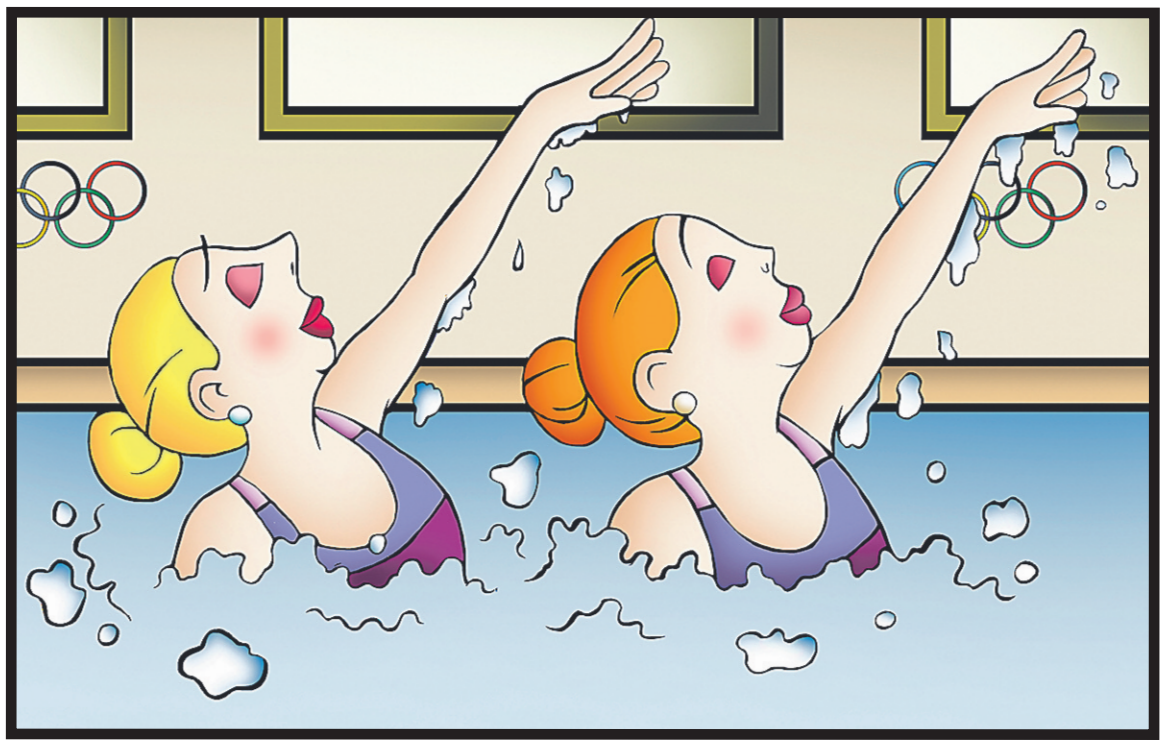

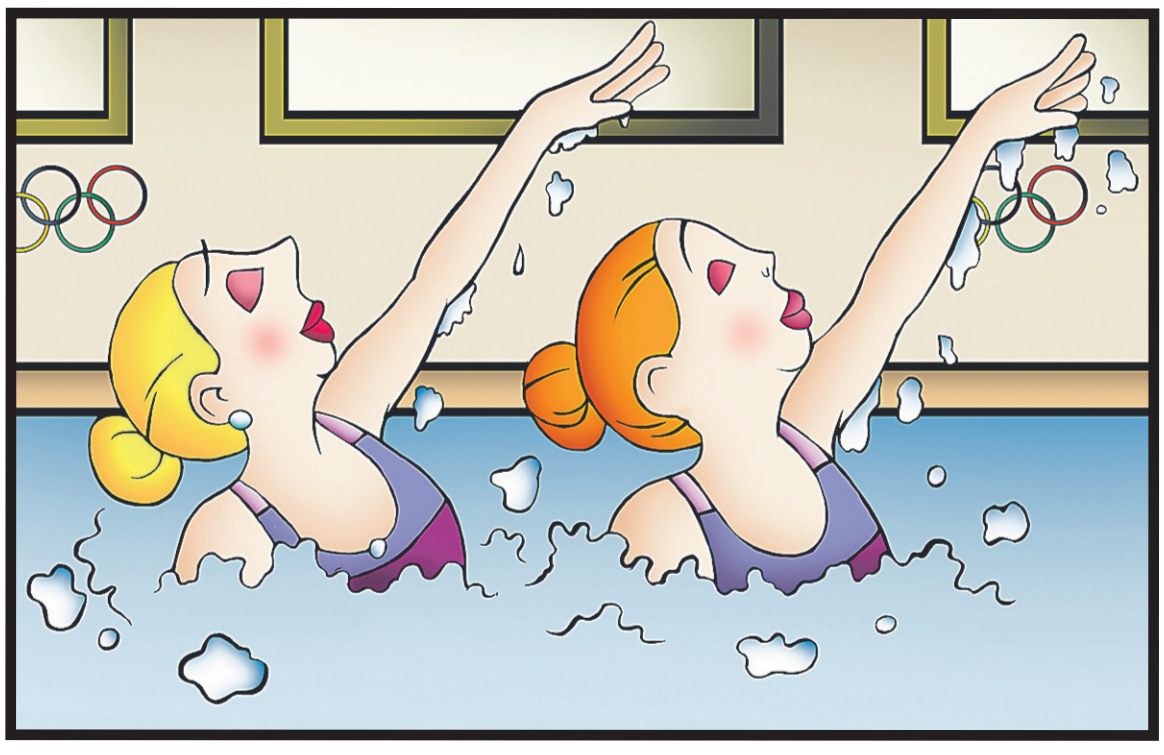

1.

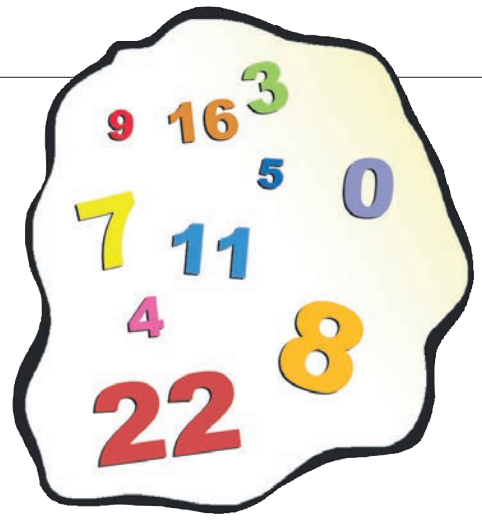

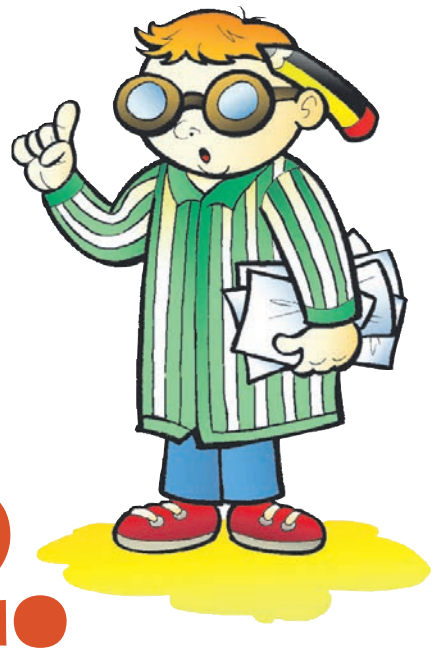

Ezberdintasunak. Maider eta Amets igeriketa artistikoa egiten ari dira irudian, baina bi marrazkien artean zazpi ezberdintasun daude. **Ba al dakizu zeintzuk diren?**

2.

Buruari eragin. Iñaki matematikaria da, baina azken aldian erabat nahastuta dabil eragiketa hauekin. **Lagunduko al diozu?**

6 ◯ 8 ◯ 2 =24

7 ◯ 7 ◯ 6 =43

5 ◯ 6 ◯ 3 =10