DENBORA-PASAK

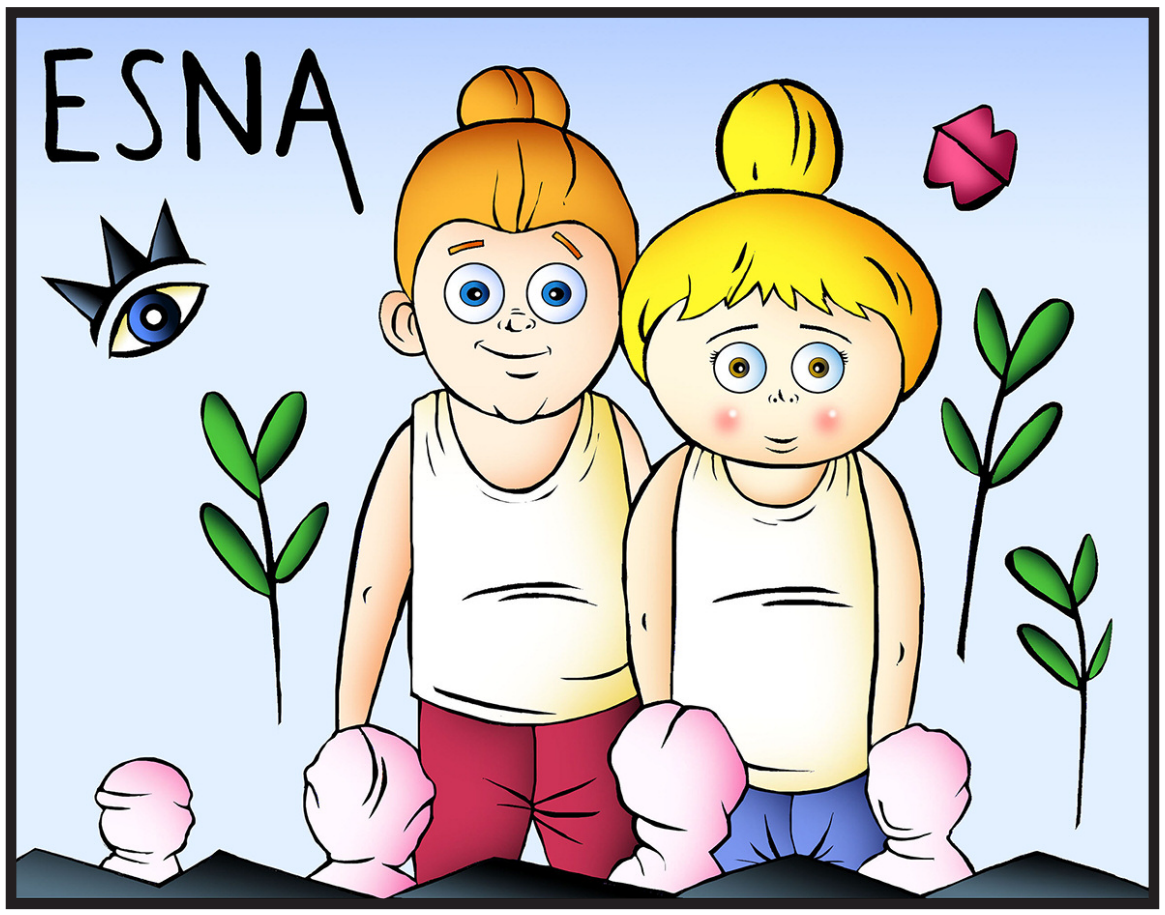

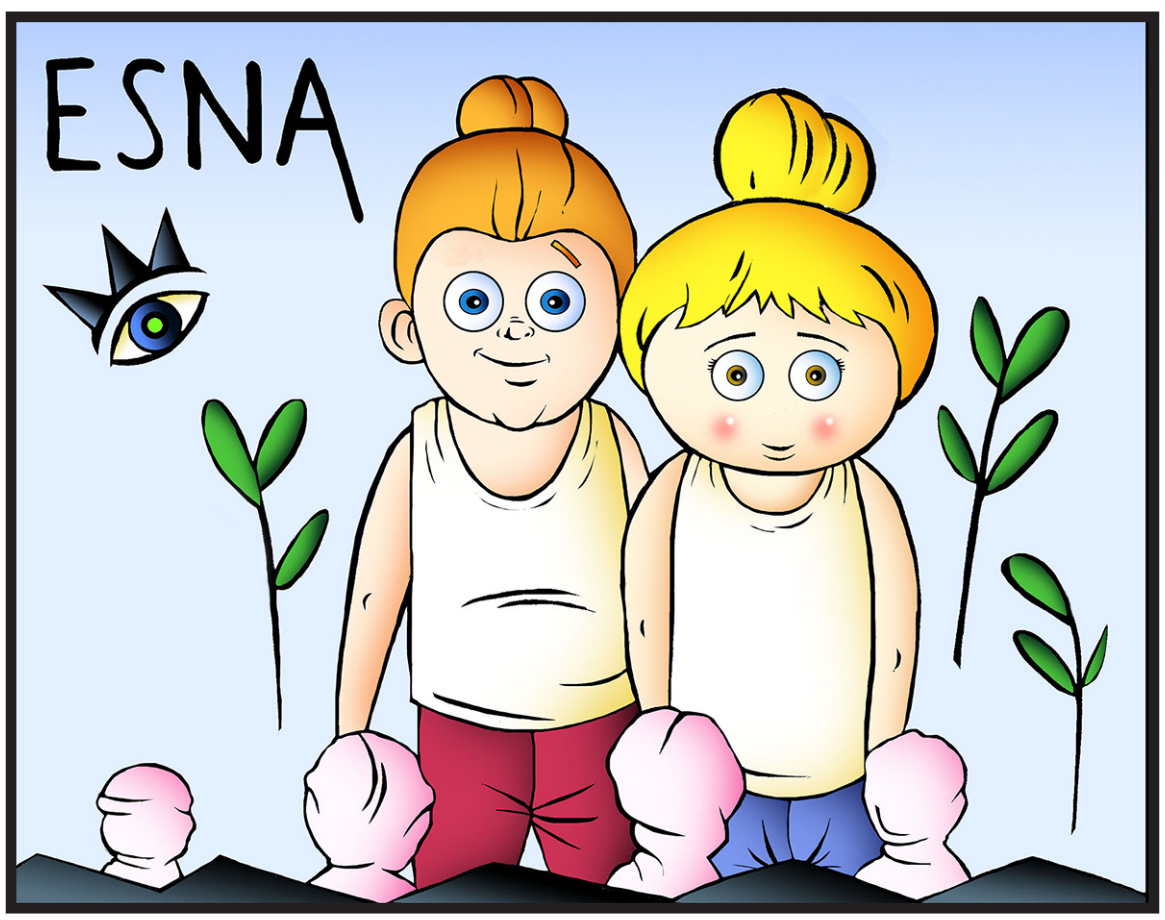

1.

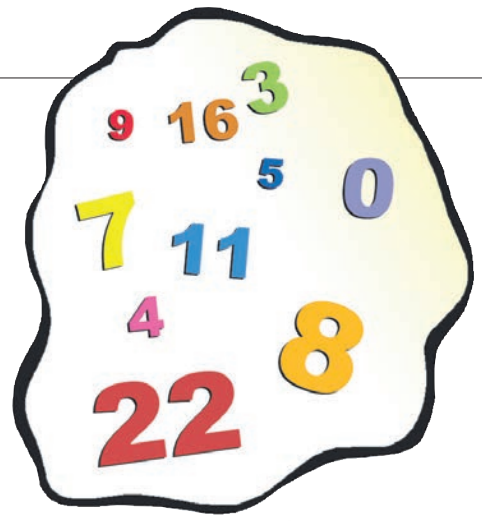

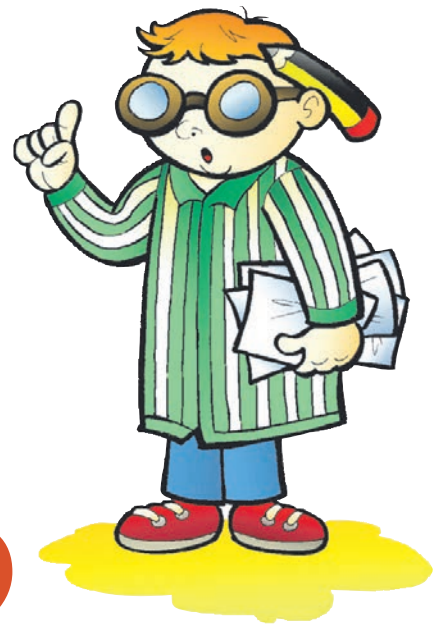

Zazpi aldeak. Haizeak eta Inharrek *Esna* antzezlaneko kartel bana marraztu dute. Bi marrazkien artean zazpi ezberdintasun daude. **Bilatu!**

2. Matematikak. Eskolan hasi dira haurrak, eta hasi dira buruhausteekin. **Zer eragiketa egin behar dituzte emaitza horiek lortzeko?**

7 ○ 4 ○ 2 = 14

16 ○ 2 ○ 9 = 17

6 ○ 6 ○ 5 = 41