DENBORA-PASAK

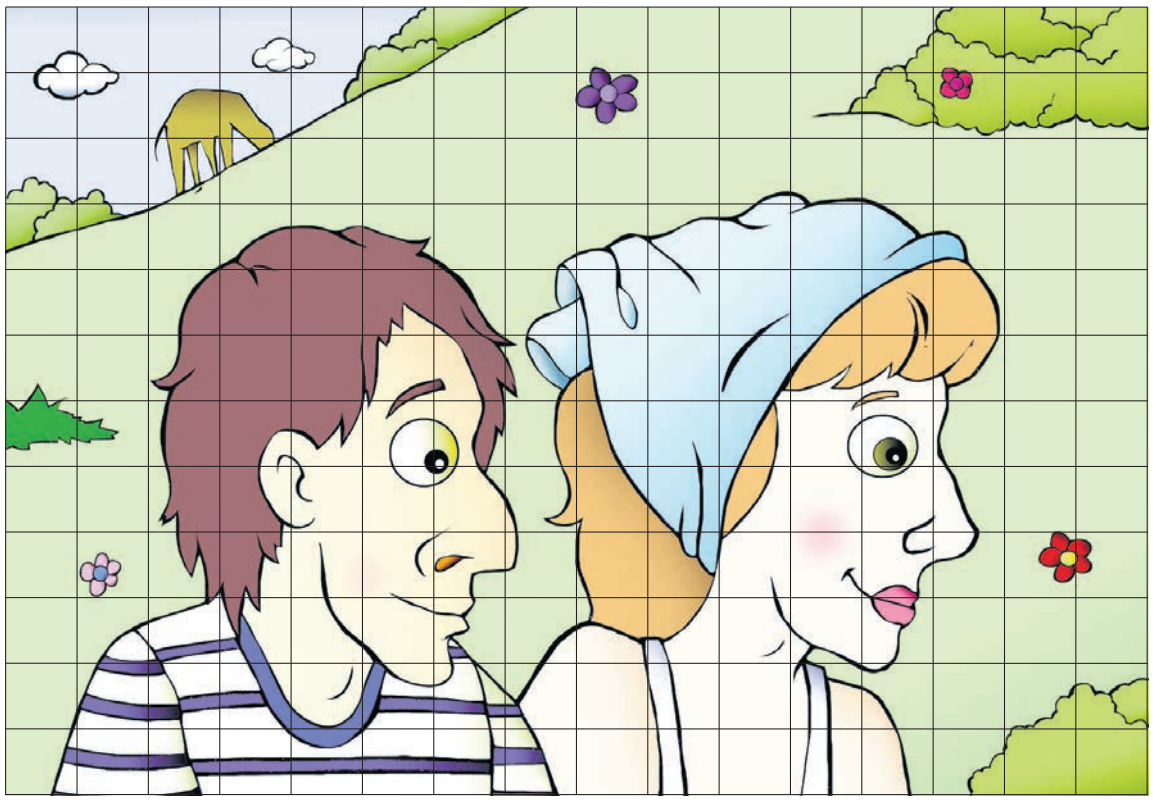

1.

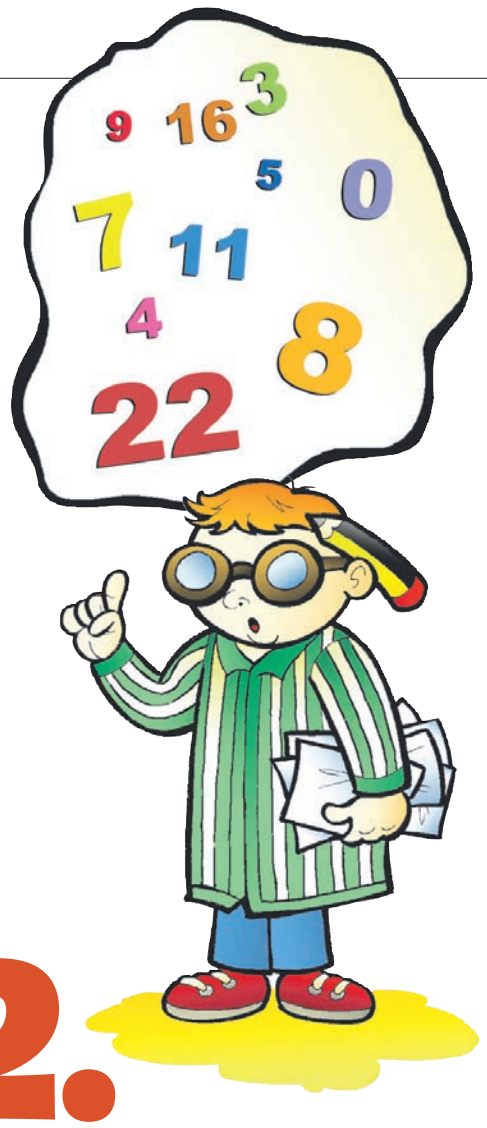

Kopiatu laukiz lauki. Bittor *Kutsidazu bidea, Ixabel* filmeko kartela marrazten ari da. **Irudia eredutzat hartu, eta marraztu eta margotu hutsik dagoen laukian.**

2. Buruari eragin. Asier eta Jone matematikako ariketak egiten ari dira. **Jarri dagokion eragiketa ikurra hutsune bakoitzean.**

8 ◯ 4 ◯ 2 = 16

13 ◯ 2 ◯ 9 = 24

7 ◯ 6 ◯ 2 = 21