DENBORA-PASAK

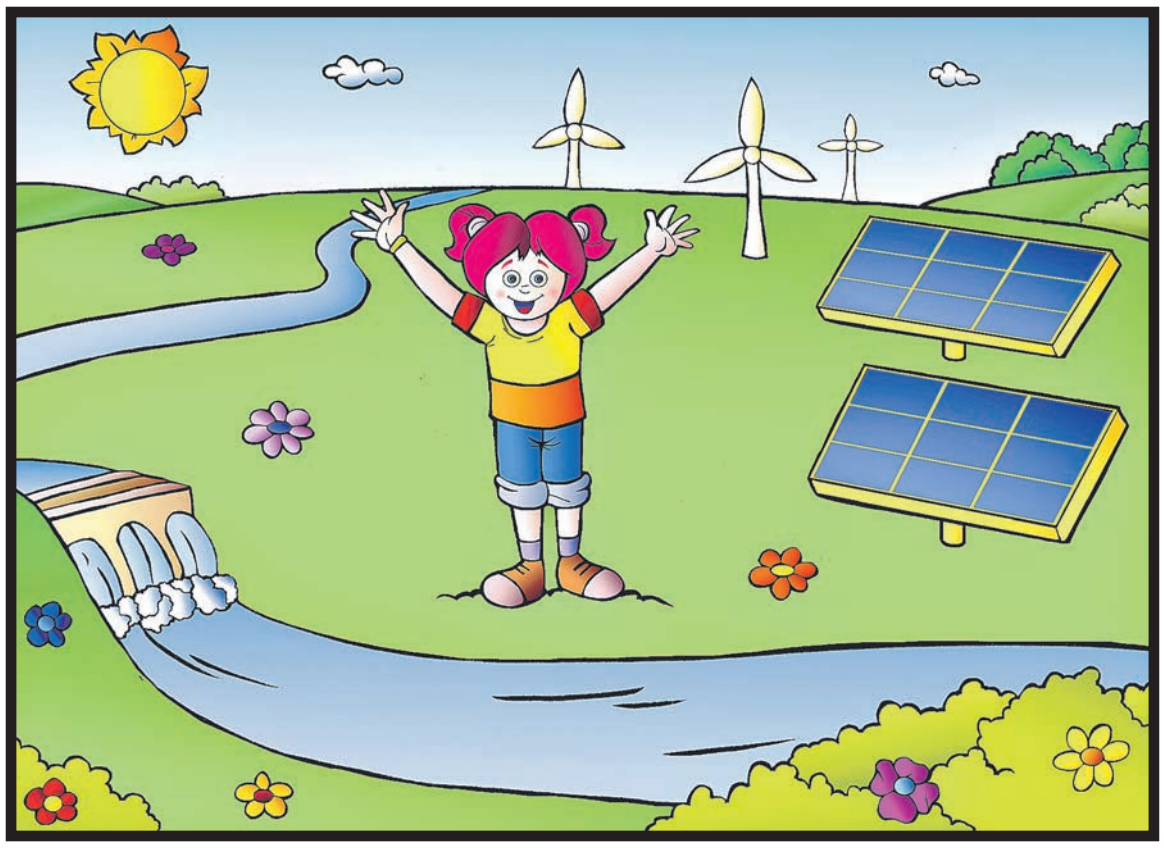

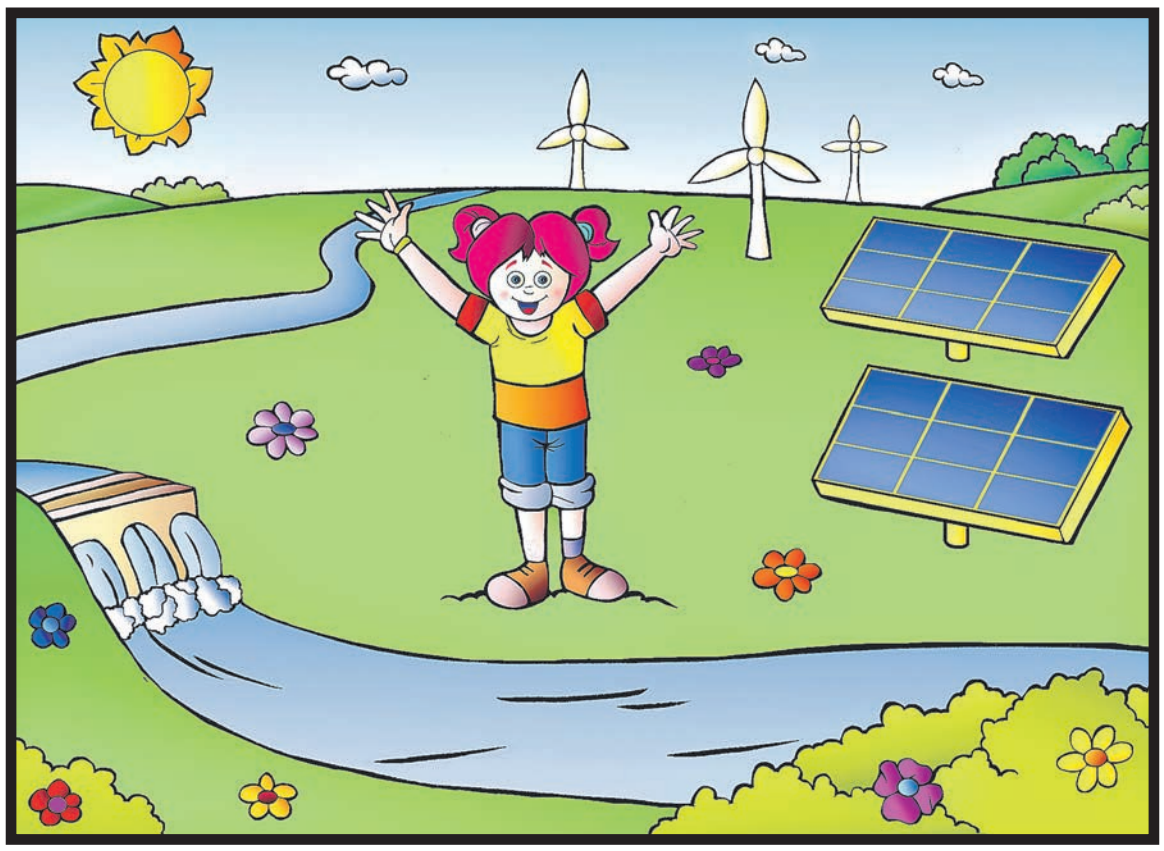

1.

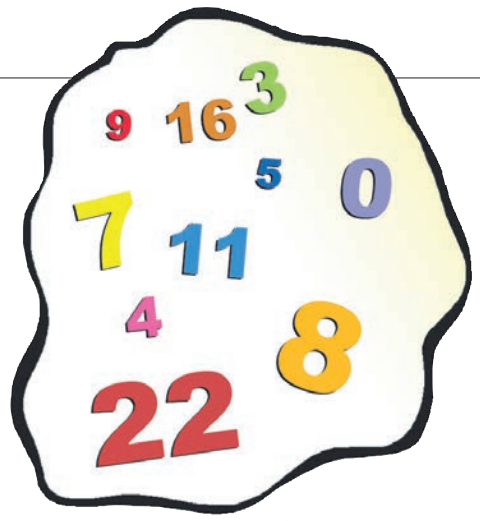

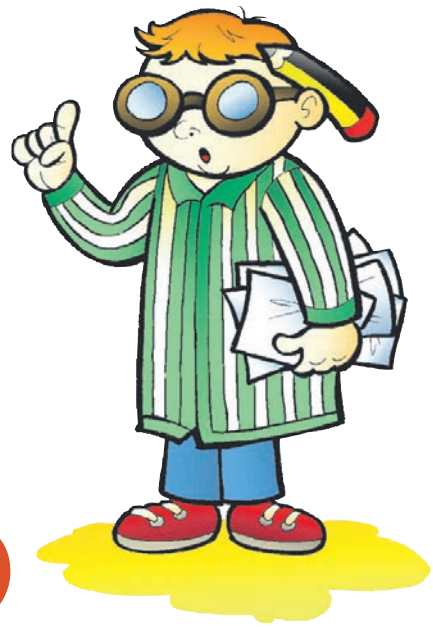

Zazpi aldeak. Mendian gustura aritzen da Eider. Udaberrian ateratako bi argazki hauen artean, zazpi desberdintasun daude. **Bilatu!**

2.

Matematikak. Ikasturtea bukatzera doa, baina oporrak hartu aurretik azken buruhausteak egin behar dira. **Zer eragiketa egin behar dira emaitza horiek lortzeko?**

5 ○ 3 ○ 2 = 30

7 ○ 11 ○ 3 = 80

6 ○ 4 ○ 2 = 22