DENBORA-PASAK

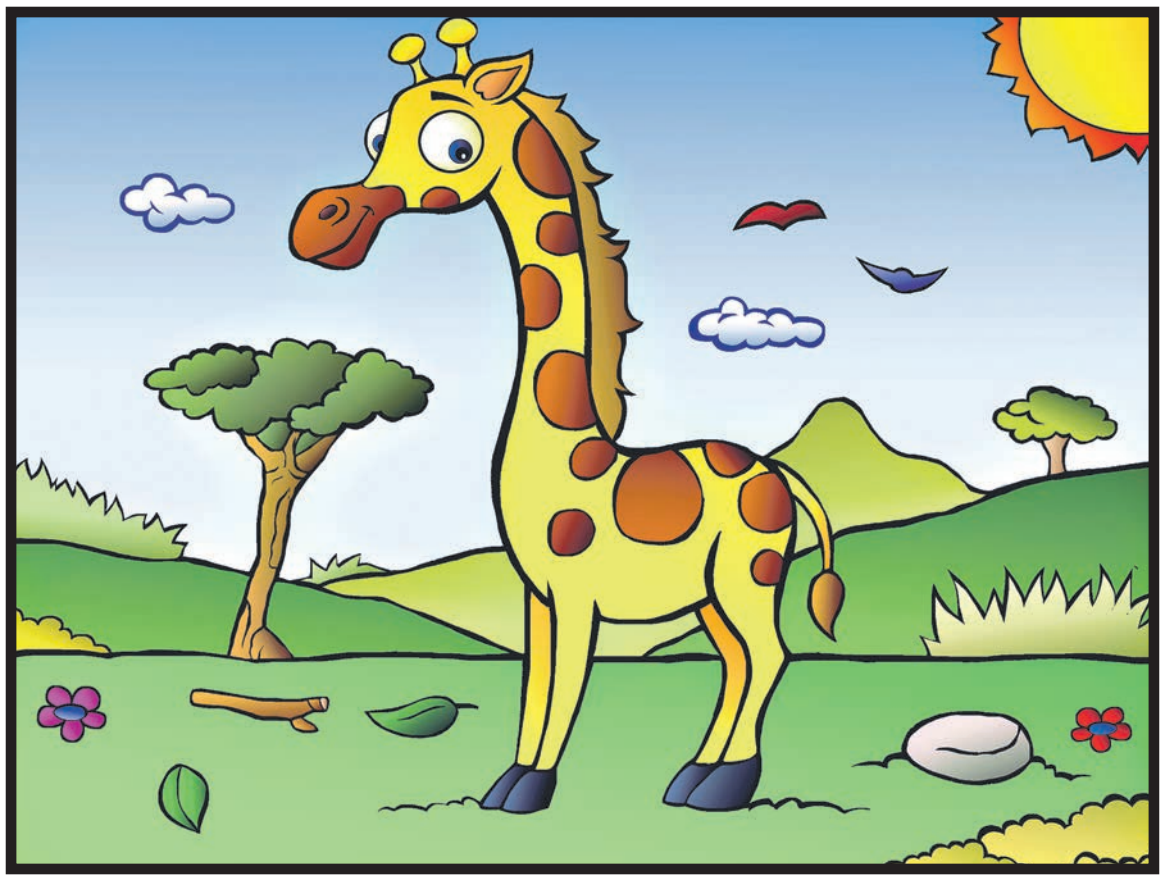

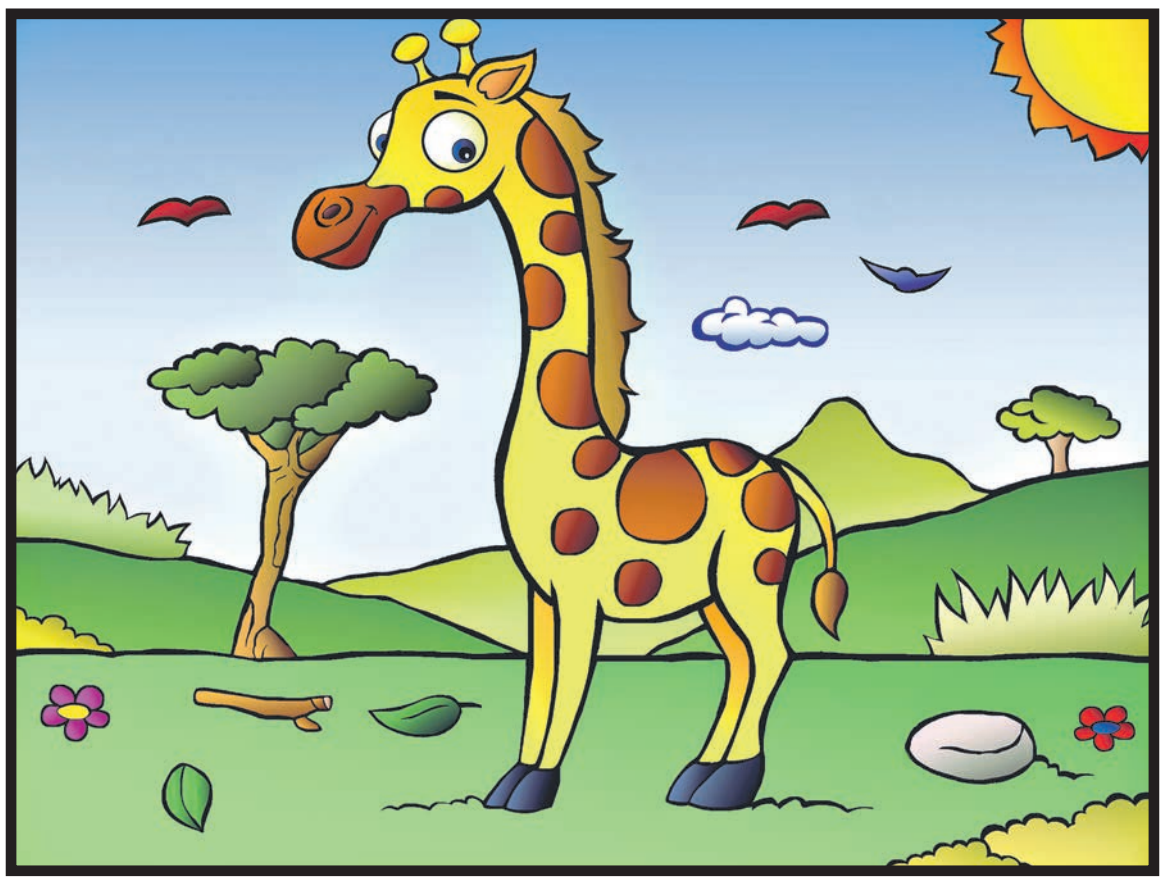

1.

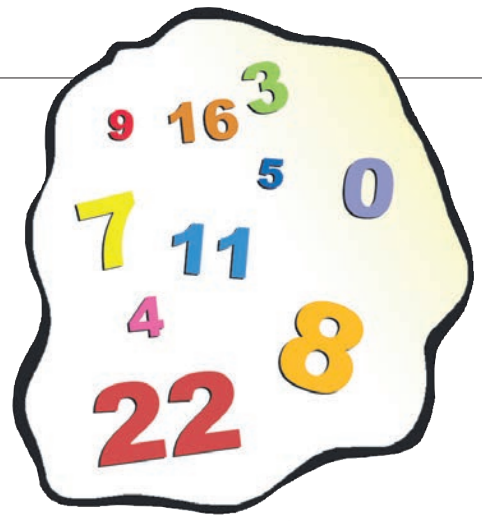

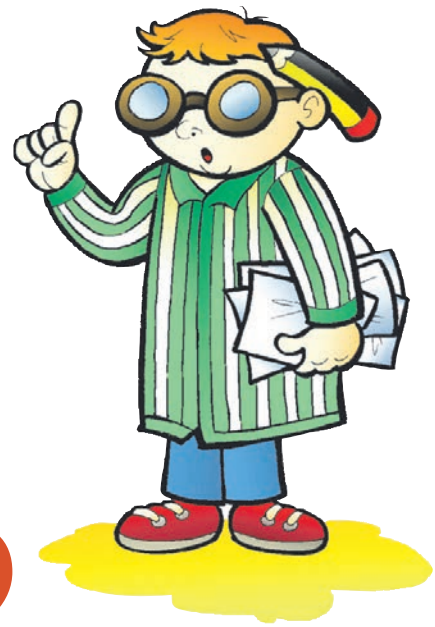

Zazpi aldeak. Libe zoologikora joan da, eta bi argazki atera dizkio jirafa alai bati. Zazpi alde daude bien artean. **Zein?**

2.

Matematikak. Maitane irakasleak hainbat ariketa jarri dizkie ikasleei. Lagun iezaiezu etxeko lanak egiten. **Jarri dagozkien eragiketa ikurrak.**

8 ◯ 2 ◯ 3 = 48

9 ◯ 4 ◯ 3 = 12

5 ◯ 6 ◯ 5 = 16