DENBORA-PASAK

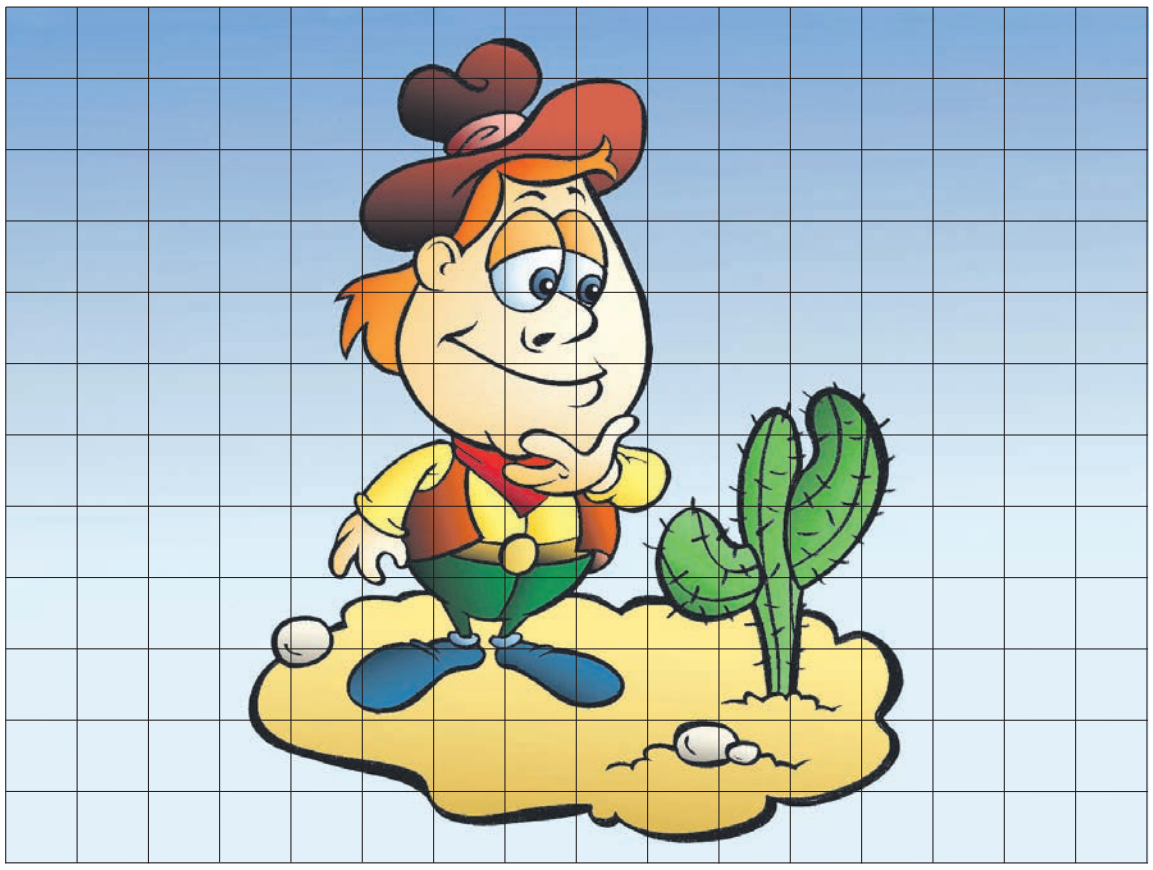

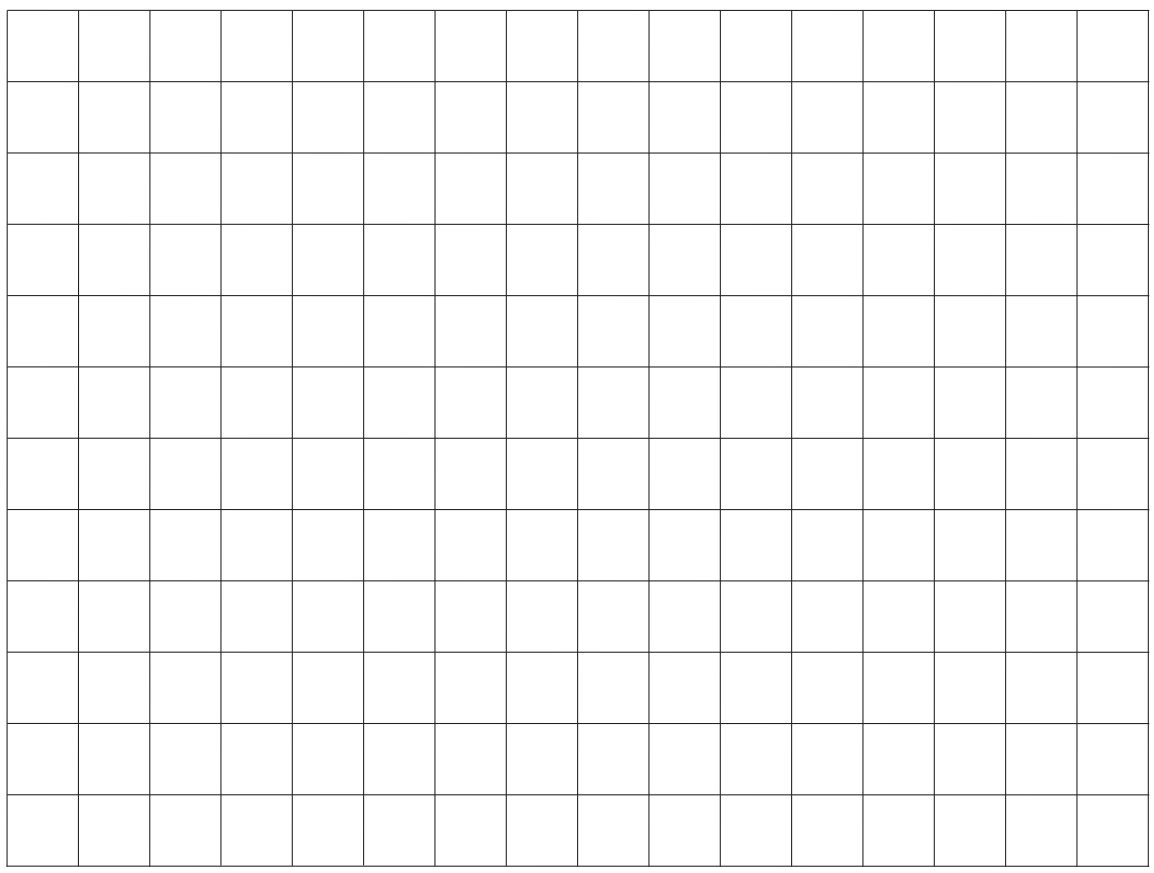

1.

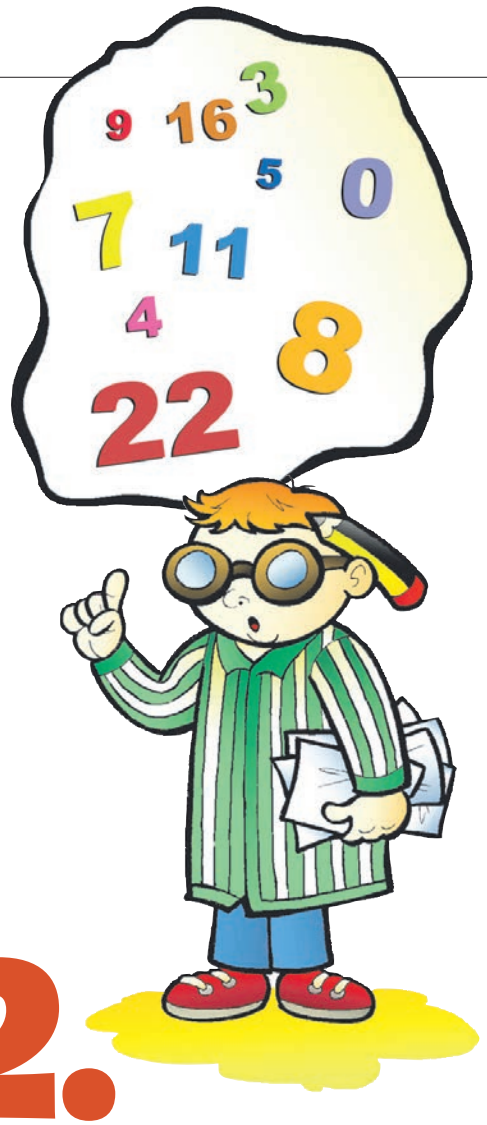

Kopiatu laukiz lauki. Bittor inauterietako mozorroa prestatzen ari da. Irudia eredutzat hartu, eta **marraztu eta margotu hutsik dagoen laukian.**

2. **Buruari eragin.** Asier eta Jone matematikako ariketak egiten ari dira. **Jarri dagokion eragiketa ikurra hutsune bakoitzean.**

12 ○ 2 ○ 4 = 10

9 ○ 4 ○ 3 = 39

22 ○ 7 ○ 7 = 8