DENBORA-PASAK

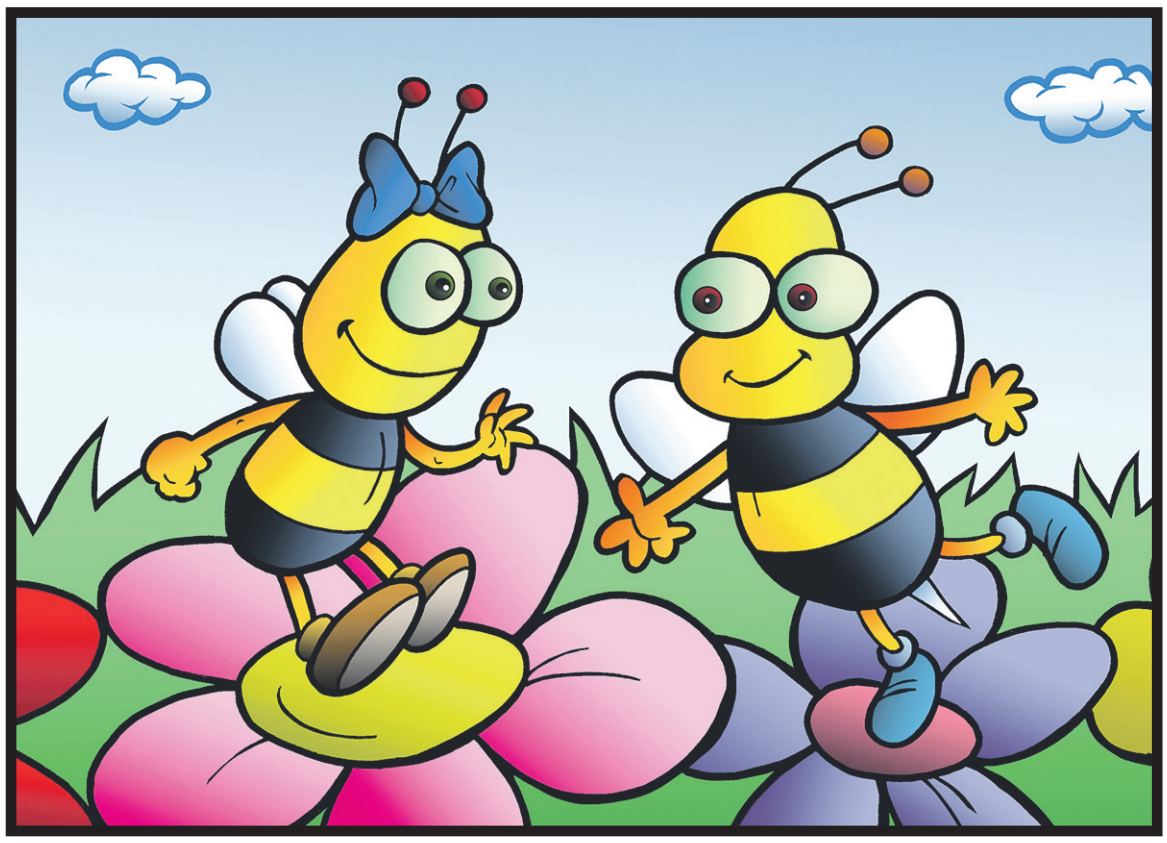

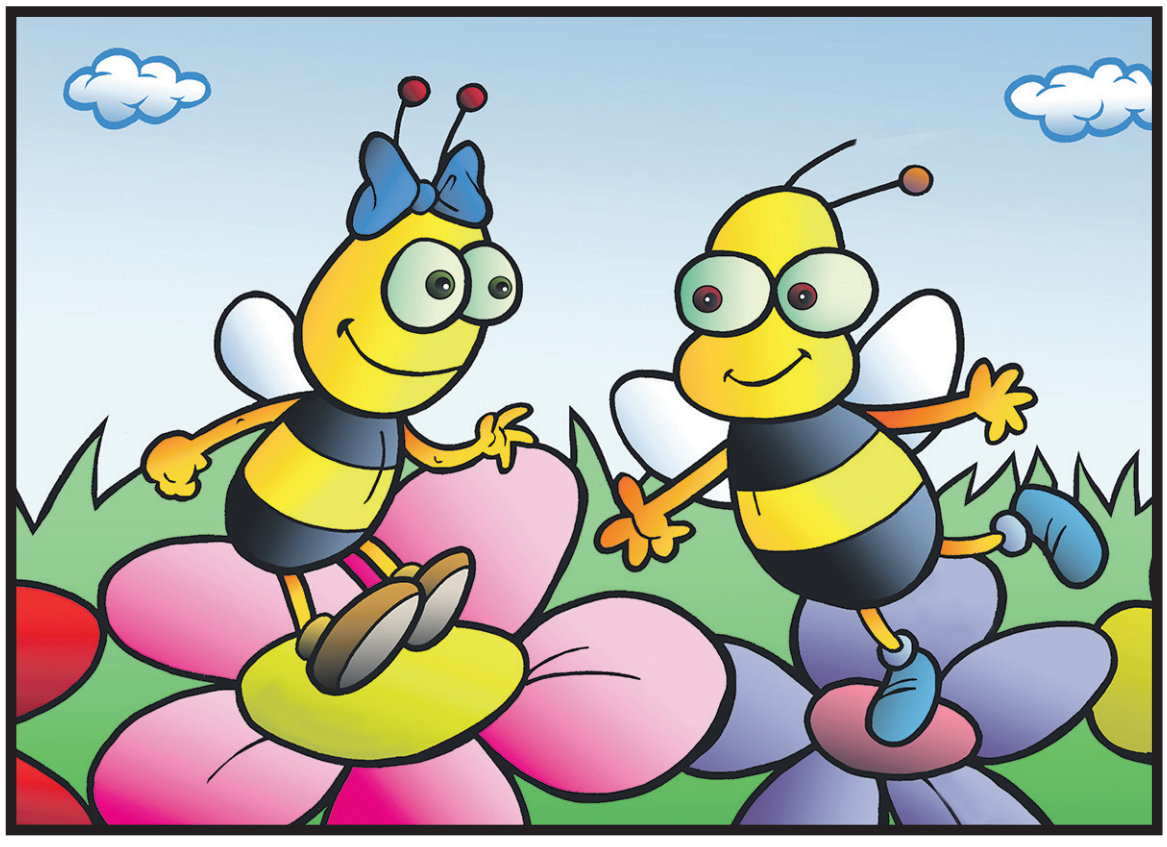

1.

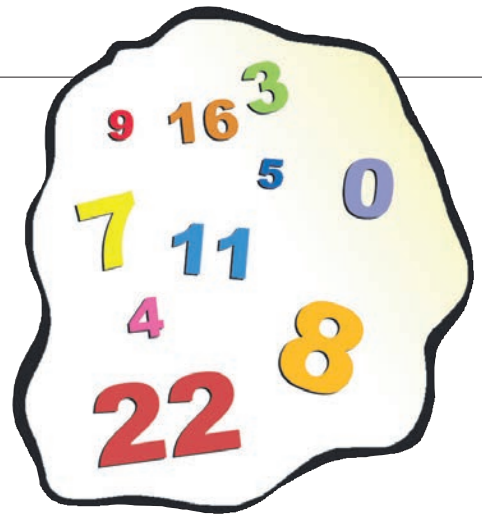

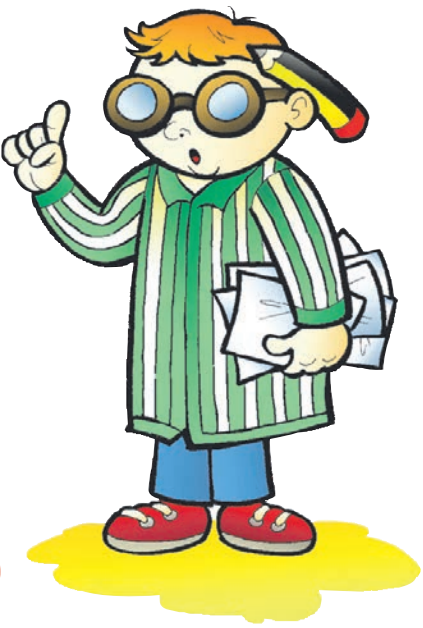

Zazpi aldeak. Lorategian lorez lore dabiltzan bi erleri argazkia egin die Goizanek. **Bi irudien artean zazpi alde daude. Bilatu!**

2.

Buruari eragin. Matematikako eragiketak egitea gogoko du Oierrek. **Zein eragiketa egin ditu emaitza horiek lortzeko?**

8 ◯ 4 ◯ 6 = 72

5 ◯ 2 ◯ 4 = 14

9 ◯ 3 ◯ 8 = 24