DENBORA-PASAK

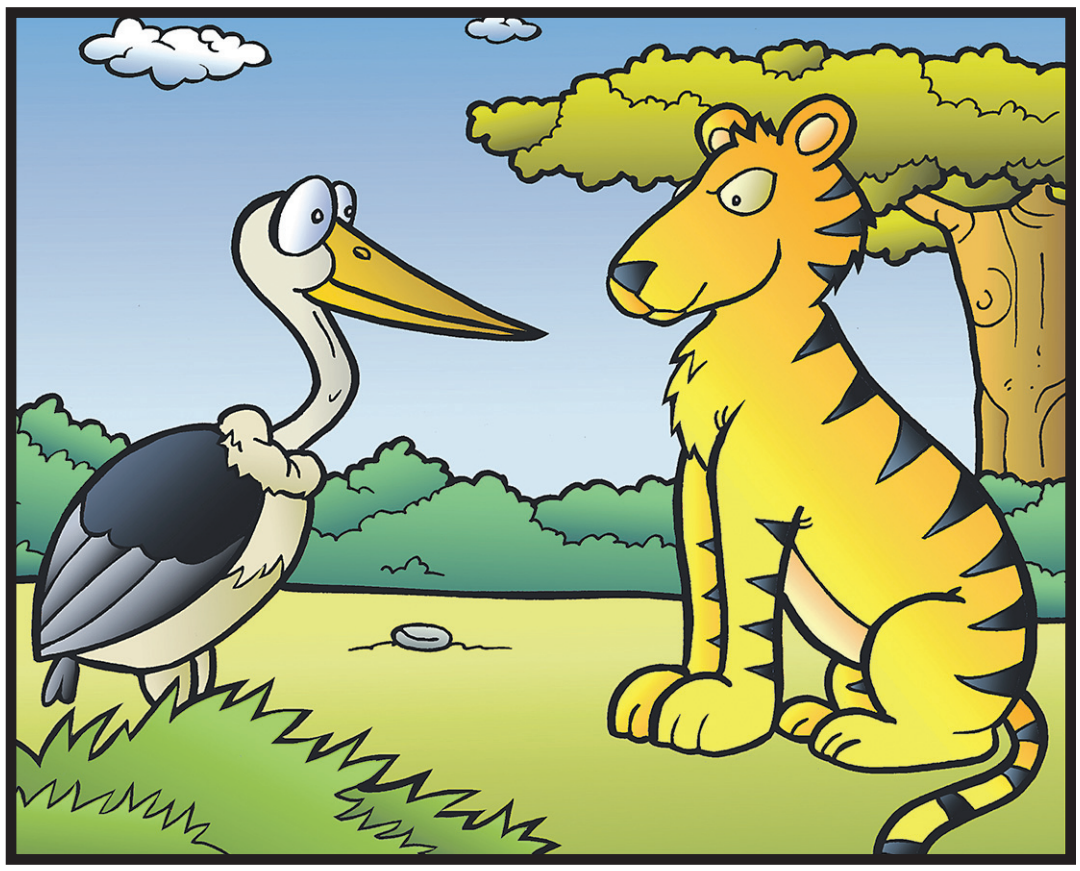

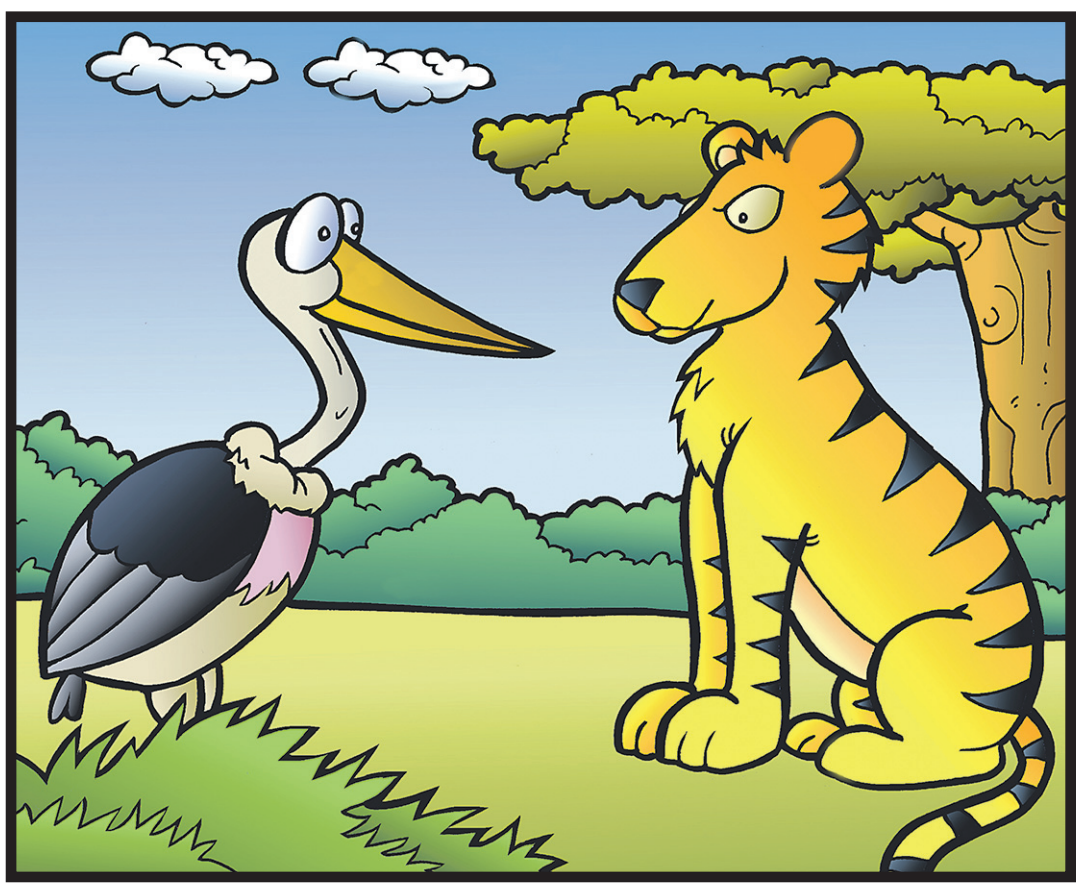

1.

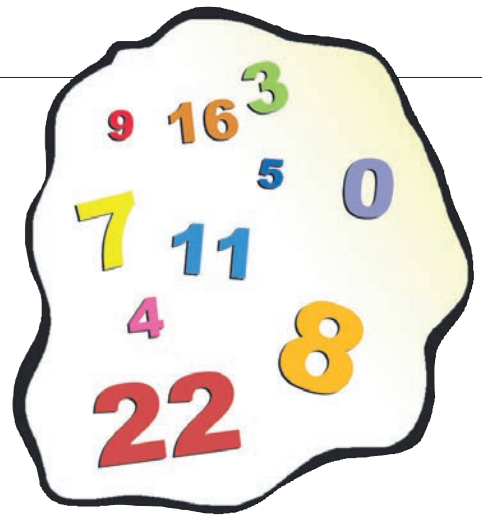

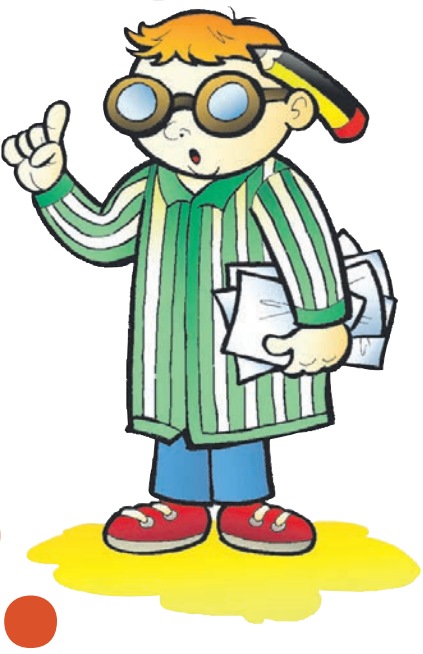

Zazpi aldeak. Zoologikora joan da Unai, eta zikoin eta tigre baten bi argazki eder atera ditu jarraian. Bien artean, zazpi alde daude. **Zein?**

2.

Matematikak. Hainbat eragiketa jarri dizkie Alex irakasleak ikasleei. Lagun iezaiezu azterketa gainditzen. **Jarri dagokion eragiketa ikurrak.**

8 ◯ 2 ◯ 6=24

7 ◯ 5 ◯ 5 =7

9 ◯ 5 ◯ 4 =16