DENBORA-PASAK

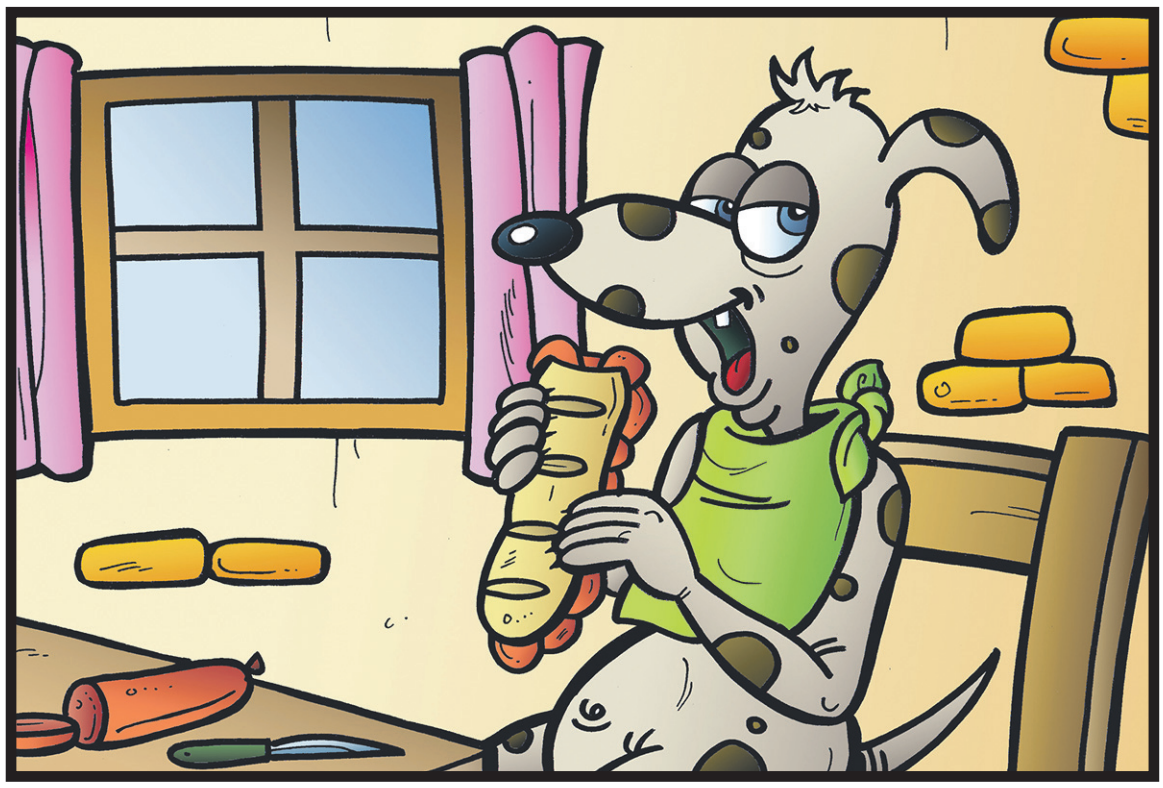

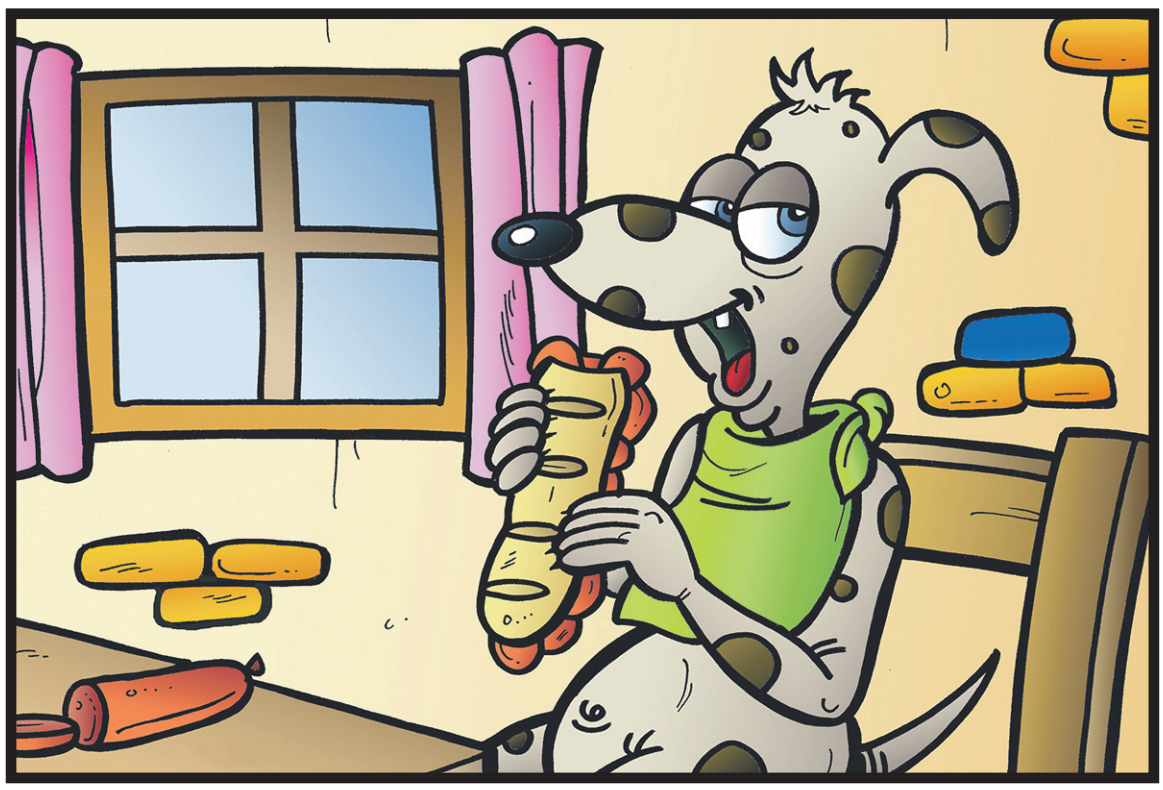

1.

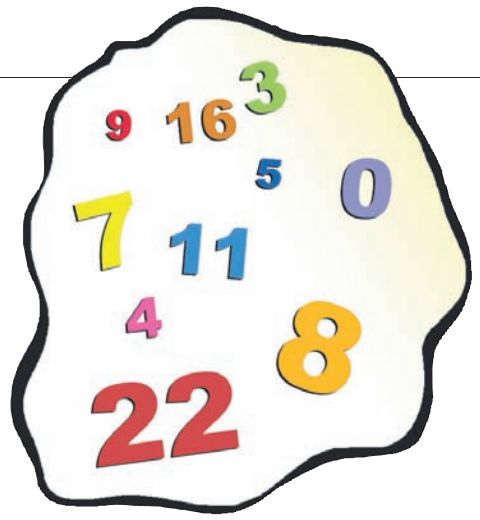

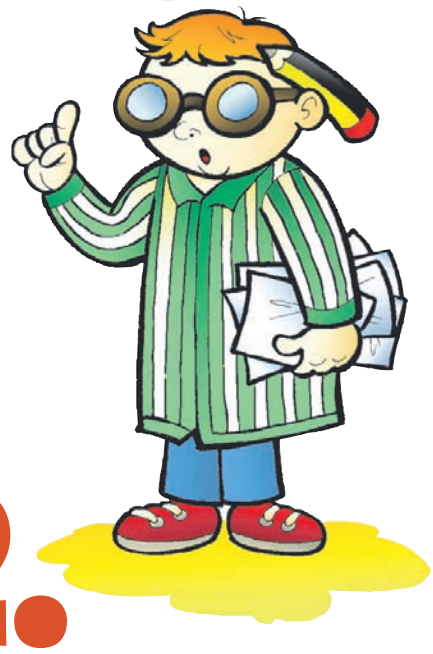

Ezberdintasunak. Ilun txakurra ogitartekoa jaten ari da irudian, baina bi marrazkien artean zazpi ezberdintasun daude. **Ba al dakizu zeintzuk diren?**

2.

Buruari eragin. Iñaki matematikaria da, baina azken aldian erabat nahastuta dabil eragiketa hauekin. **Lagunduko al diozu?**

5 ◯ 3 ◯ 6 =14

4 ◯ 2 ◯ 5 =7

3 ◯ 7 ◯ 4 =25