Denbora-

1 Zazpi aldeak

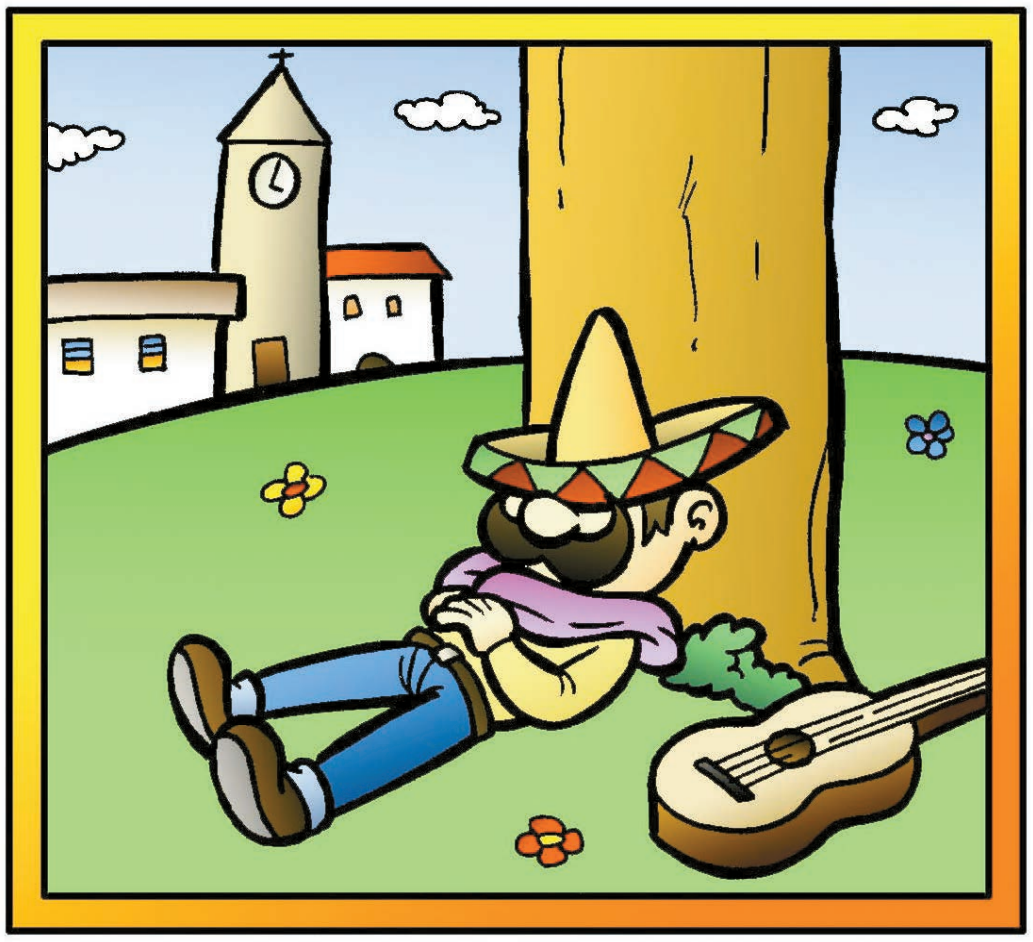

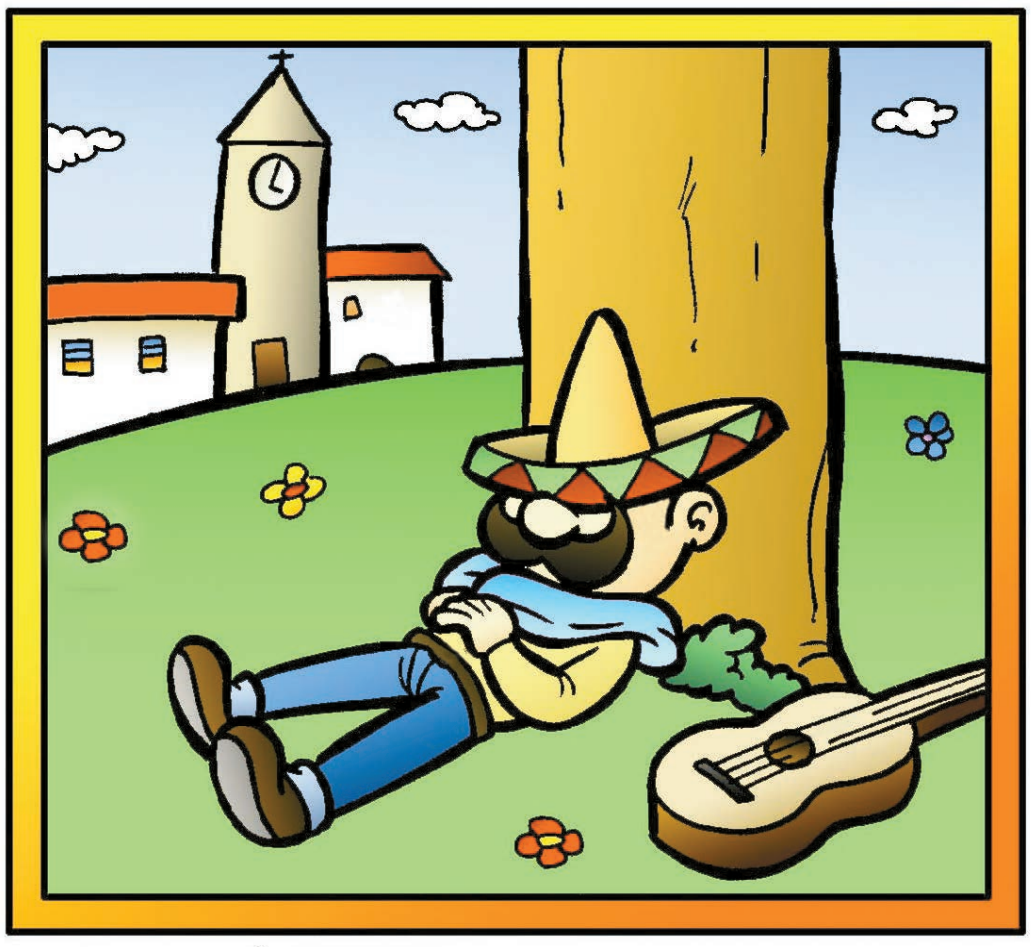

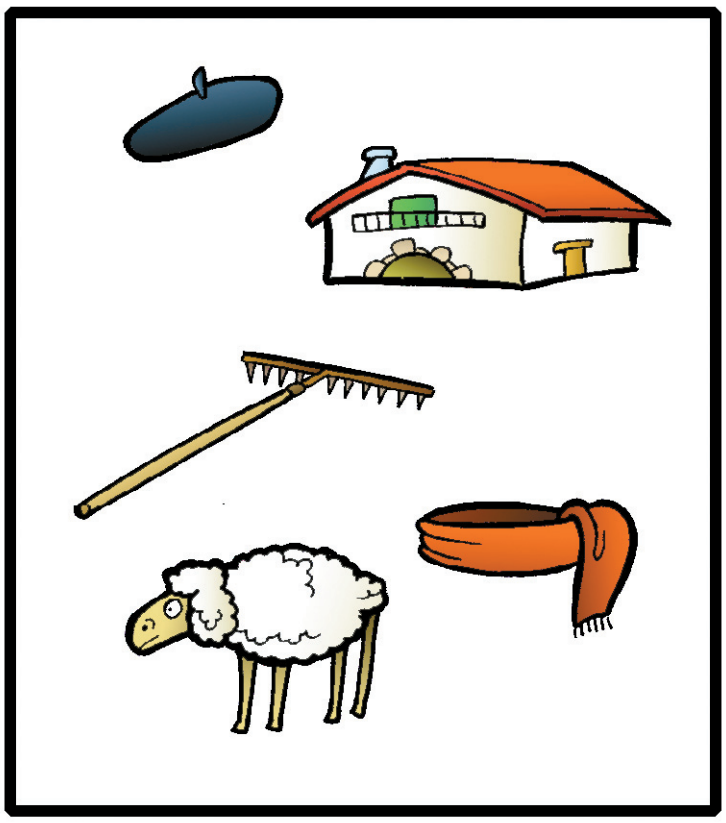

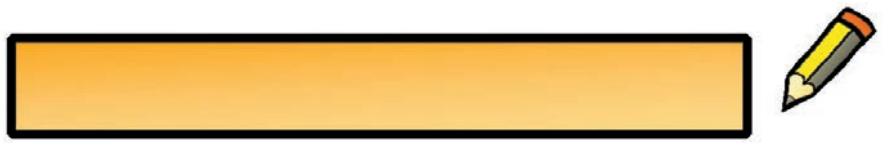

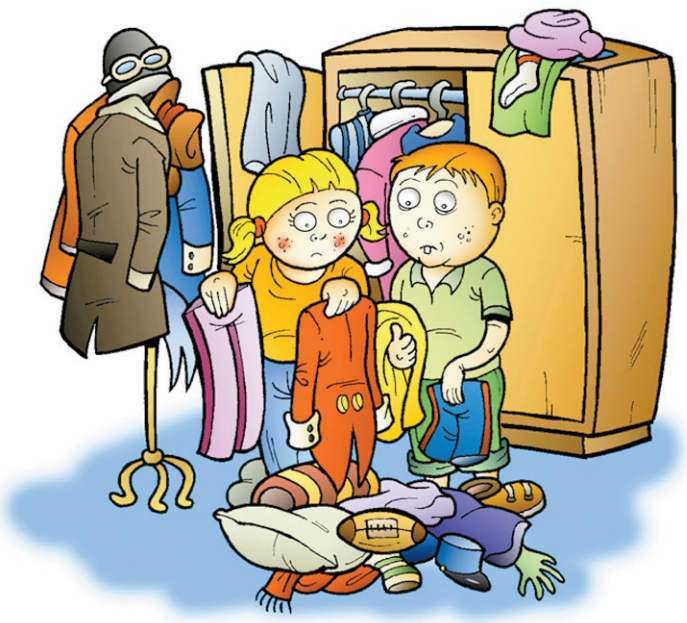

Kantaldia egin ostean, lo seko geratu da abeslaria zuhaitzaren azpian. Argazkiari hainbat aldaketa egin dizkio. Ea aldaketak ikusten dituzun!

2 Nor ote da?

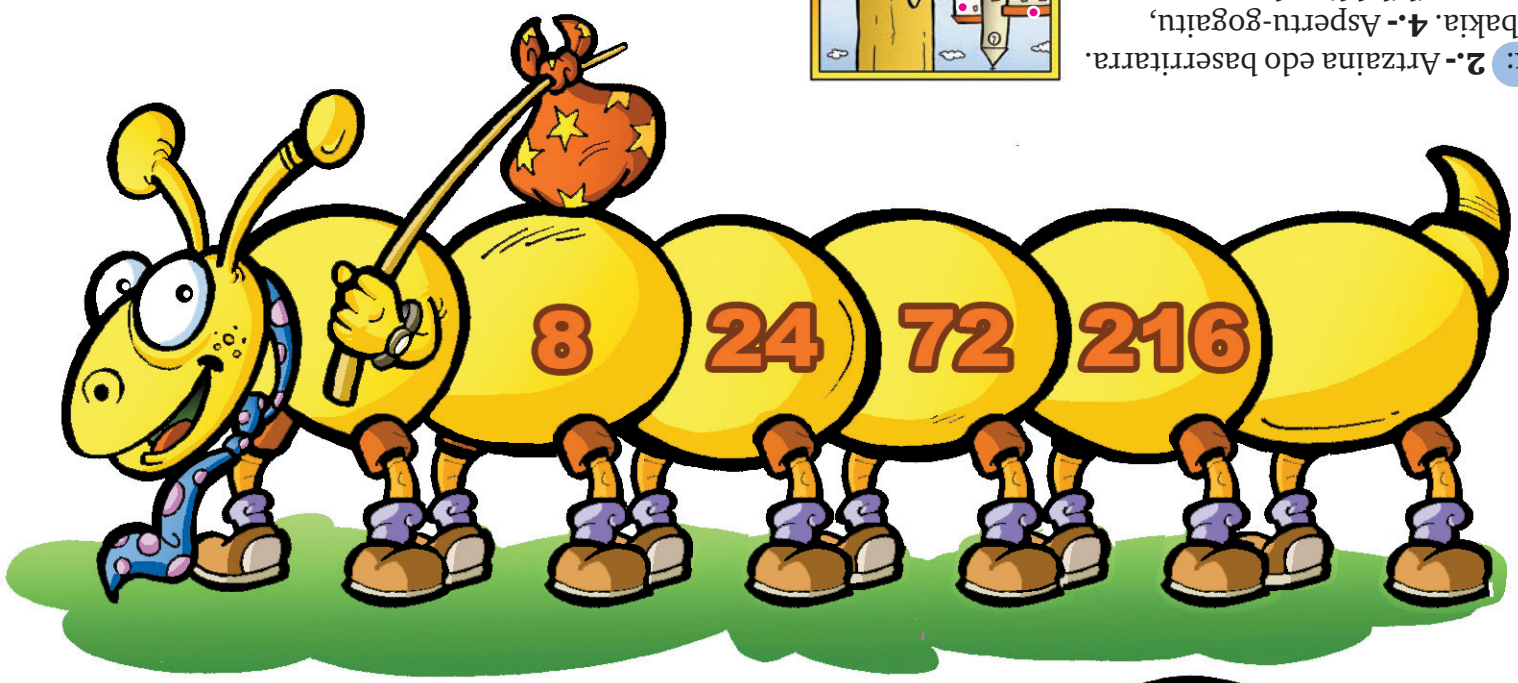

Oporretan bisita berezia egin zuten Aratzek eta Nahiak. Noren etxean egon ziren asmatzeko, begiratu koadroan dauden elementuak. Norenak dira objektu horiek?

-pasak

Erantzunak: **2.-** Artzaina edo baserritarra. **3.-** 648 zenbakia. **4.-** Aspertu-gogaitu, irri-barre, txango-ibilaldi, zahartu-aguretu eta etendura-zatidura.

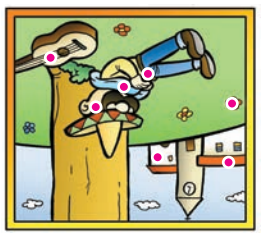

3 Zenbakien segida

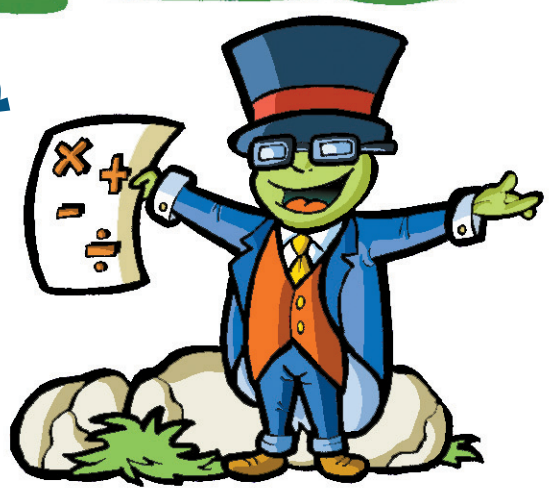

Matematikako azterketa du ehunzangoak, eta zenbakiak lantzen ari da. Begiratu arretaz zenbakien segidari. Zein zenbaki idatzi beharko du 216aren ondoan?

4 Sinonimoekin jolasean

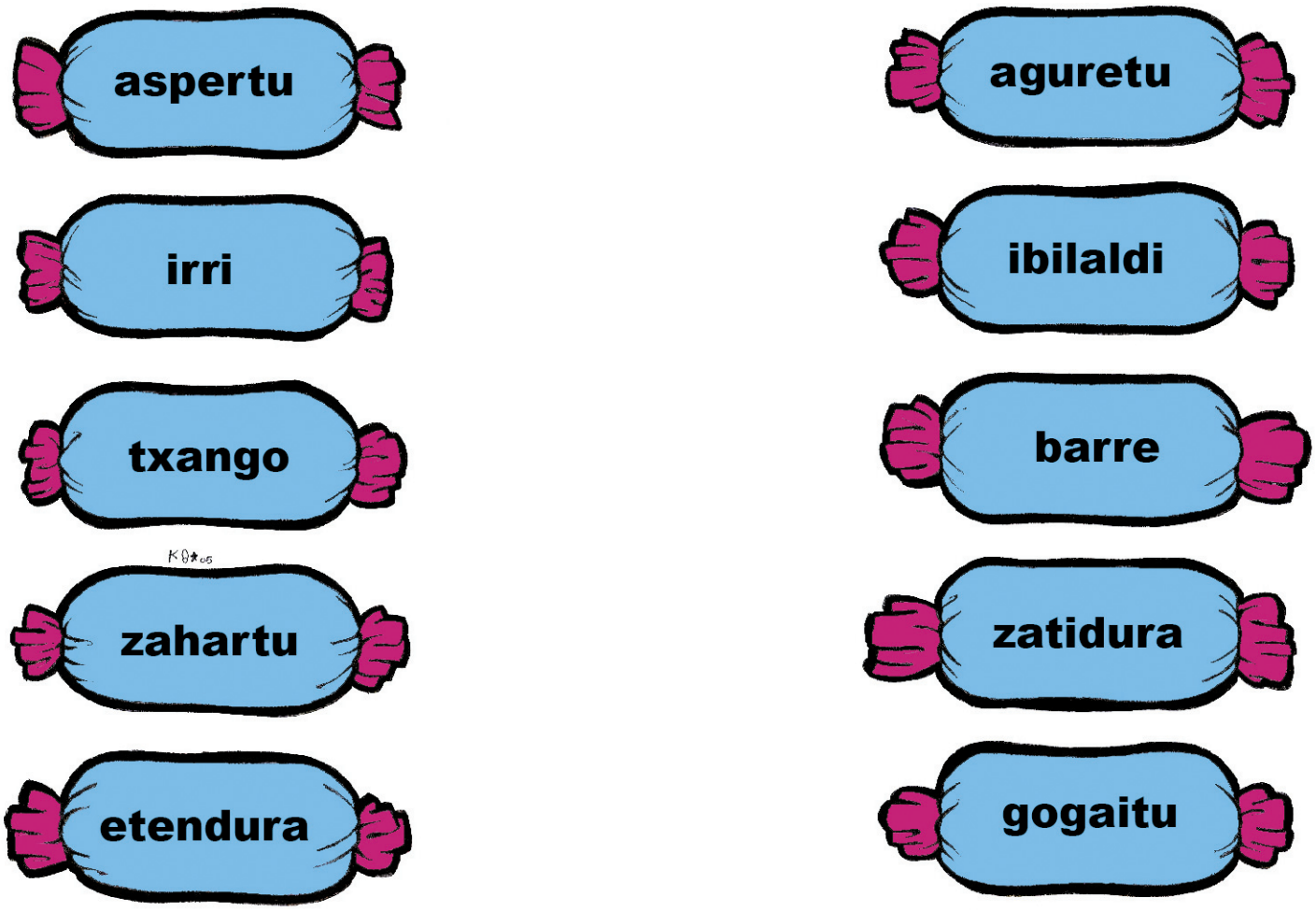

Marrazteko tresnez bete ditu irakasleak zakuak. Talde bakoitzak bina zaku hartu behar ditu, esanahai bereko bi zakuak.