Denbora-

1 Zazpi aldeak

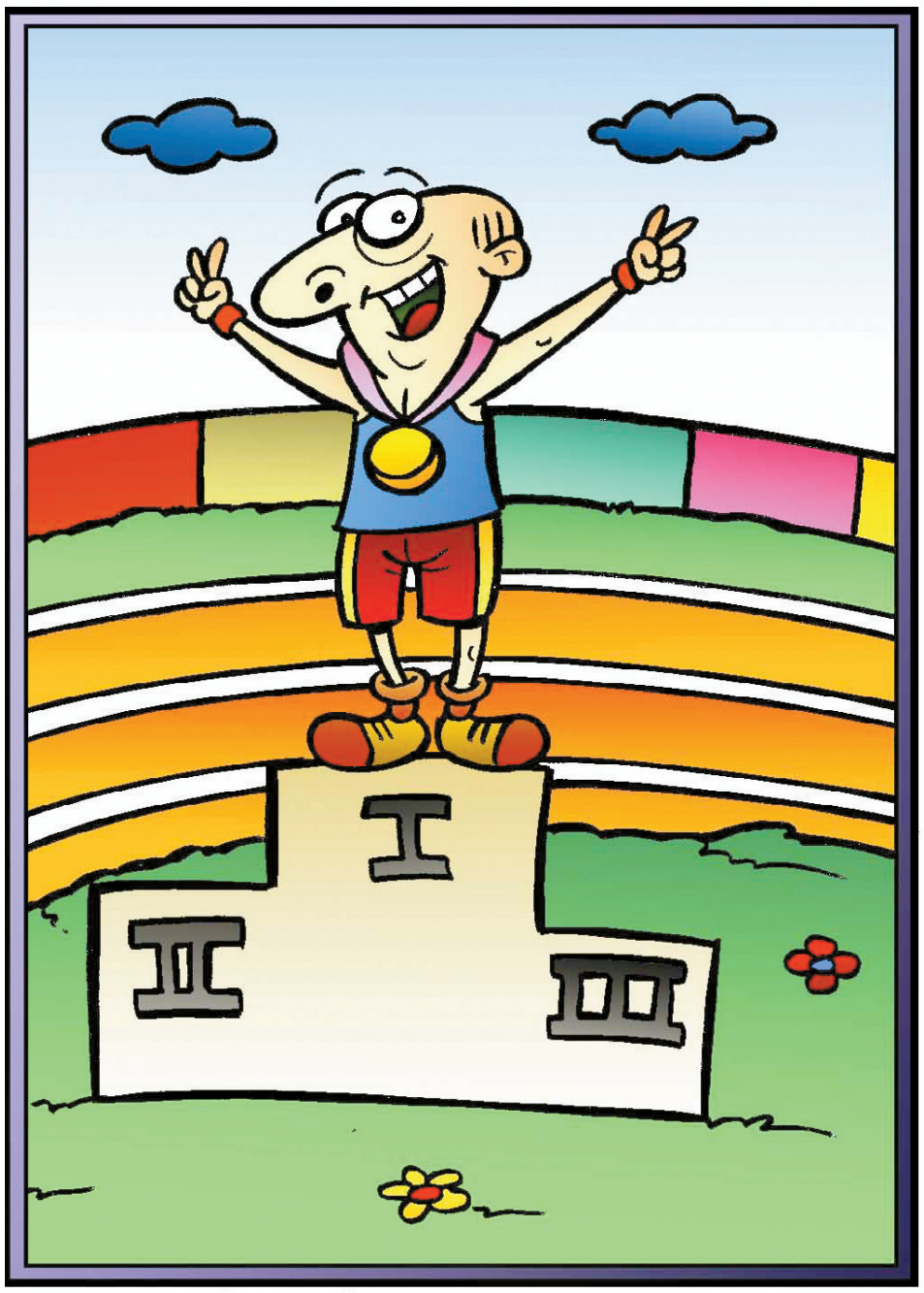

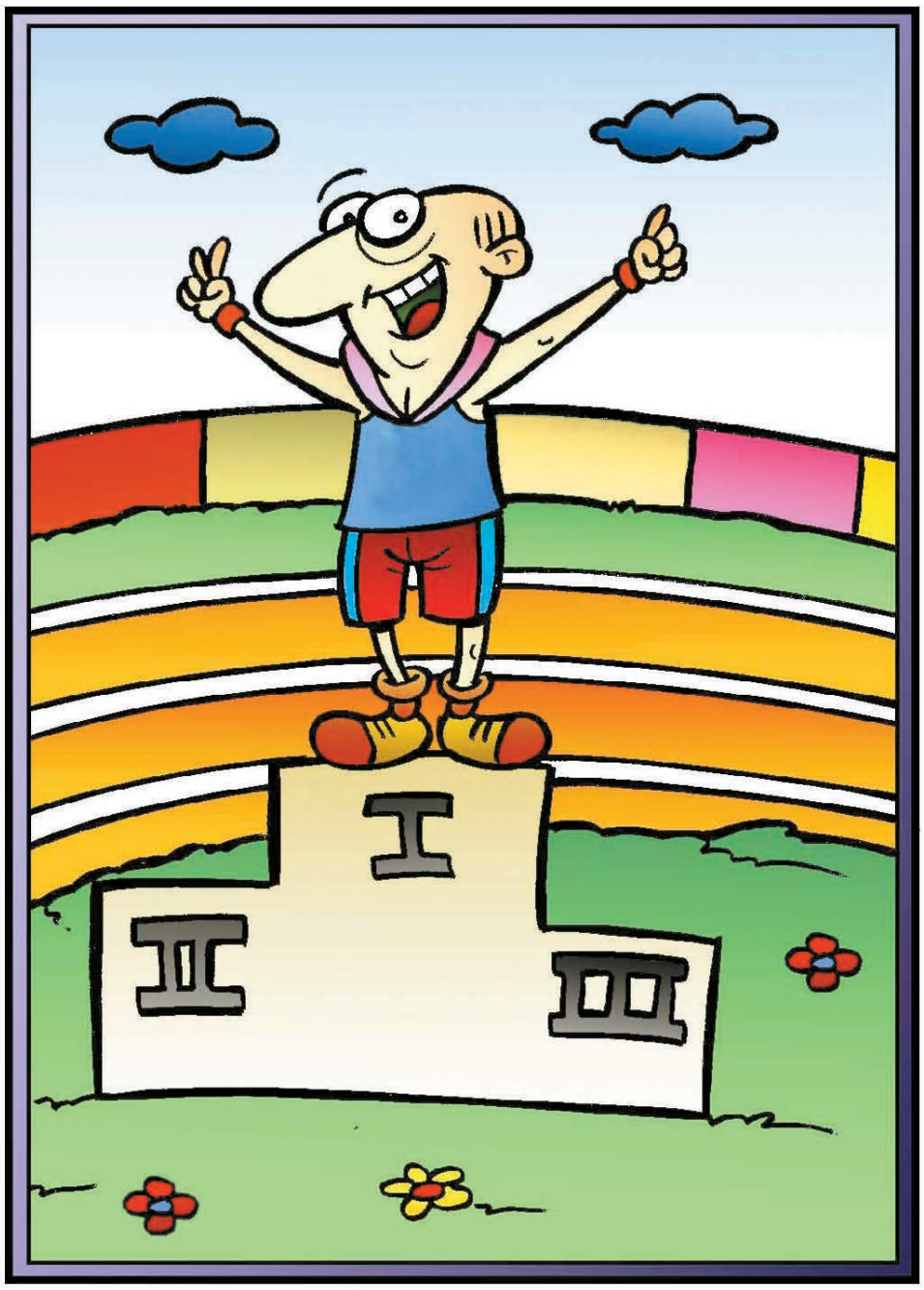

Asko sufritu ostean, Peruren aitak irabazi zuen joan den igandeko lasterketa. Saria jasotzean ateratako argazkiari zazpi gauza aldatu dizkiogu. Bilatu!

2 Itzalak

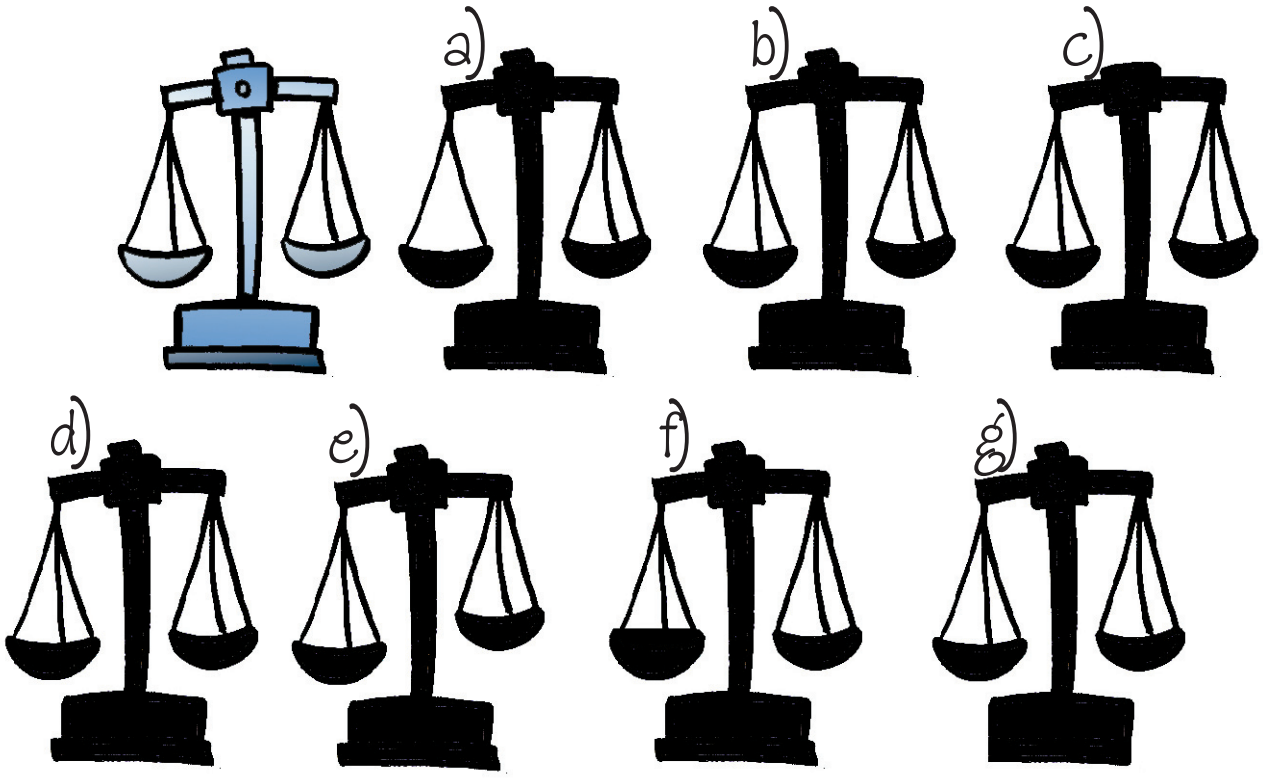

Frutaren pisua kalkulatzeko, pisu zahar-zahar bat erabiltzen du Mikel dendariak. Itzal horietatik zein da pisuarena?

-pasak

3 Zenbaki segida

Oporretara doa zizare jauna, eta harekin daramatza zenbakiak ere. Begiratu arretaz zenbaki segida.

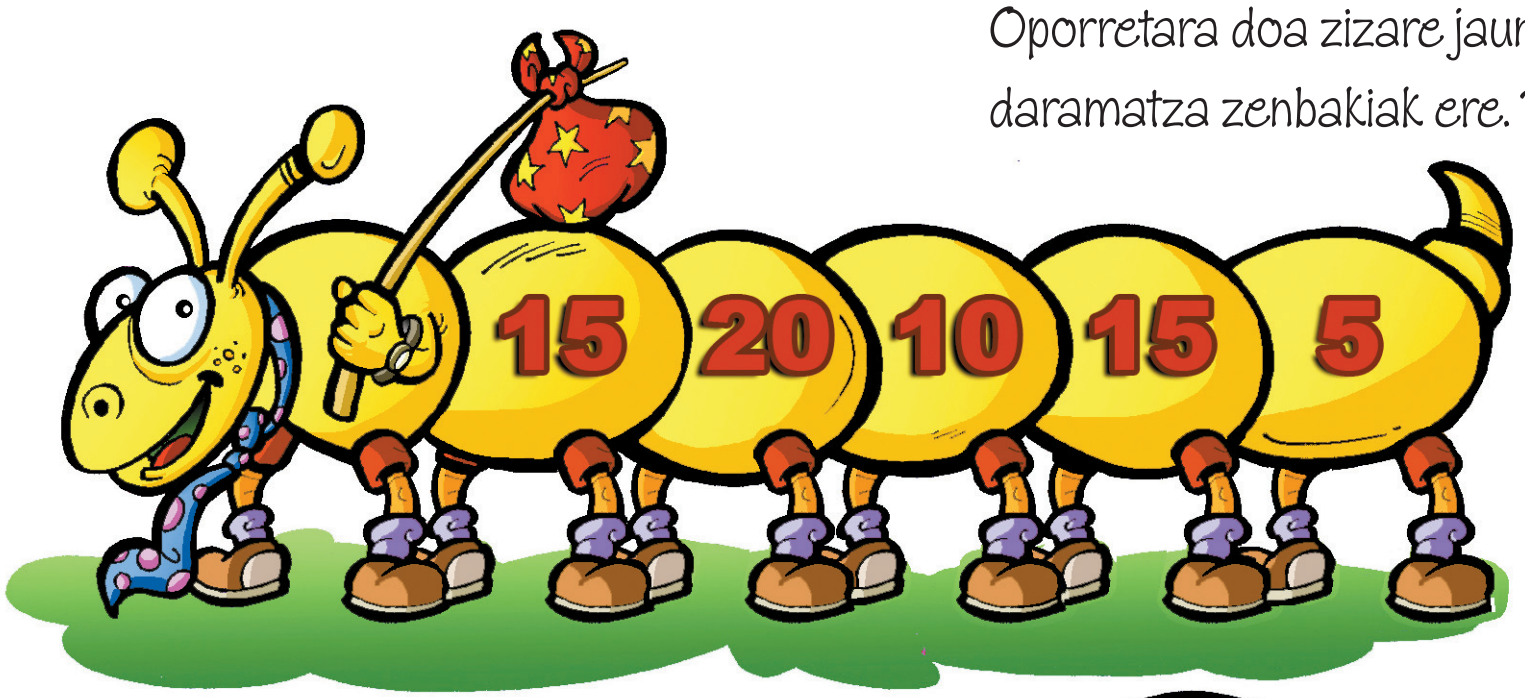

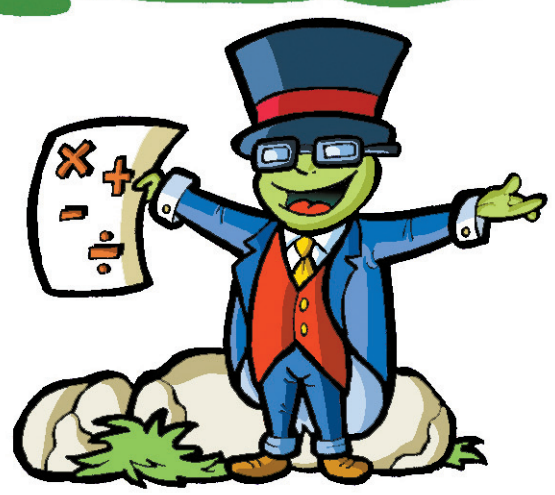

Zein izango litzateke hurrengo zenbakia?

Erantzunak: **2.-** d.
3.-

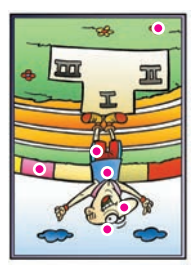

10 da hurrengo zenbakia.

4 Osatu hitzak

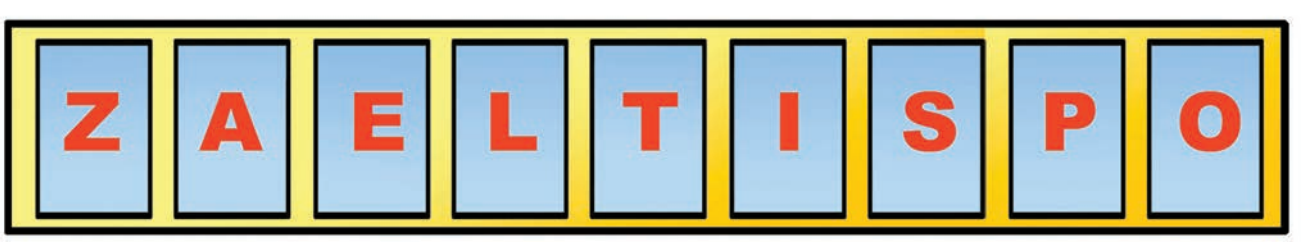

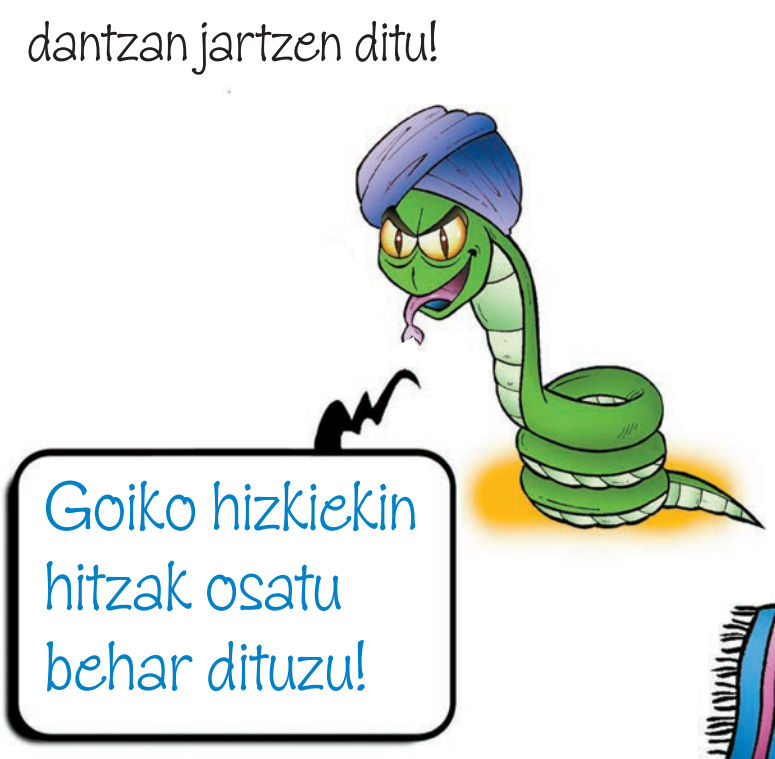

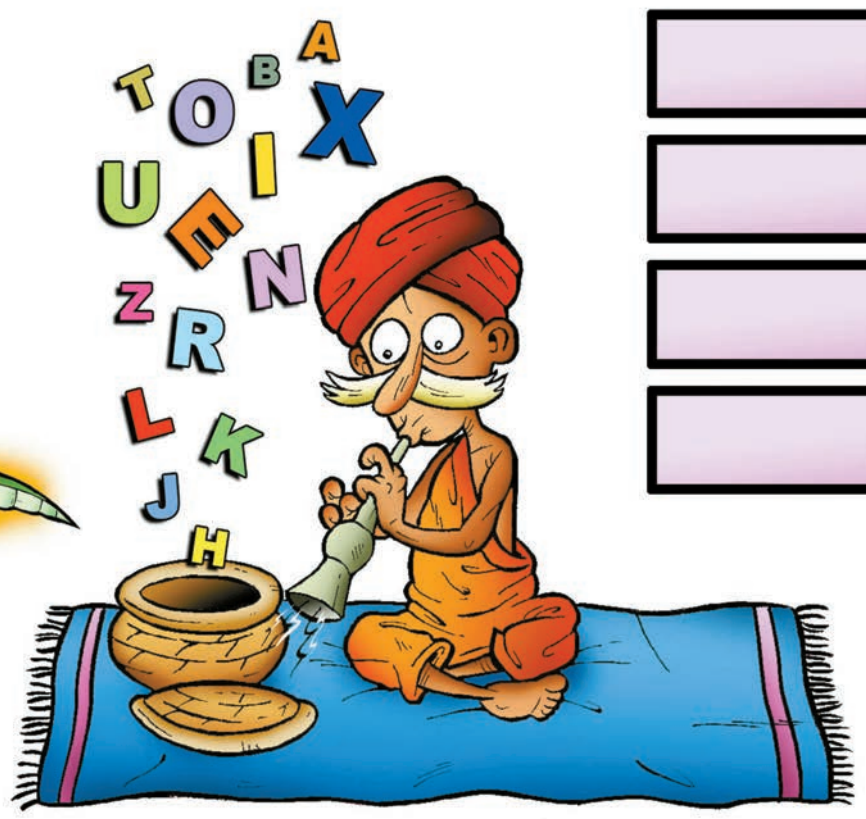

Ezpainak gastatu beharrean jotzen du txistua Nasrudimek. Hizkiak ere dantzan jartzen ditu!