Denbora-

1 Dardoak

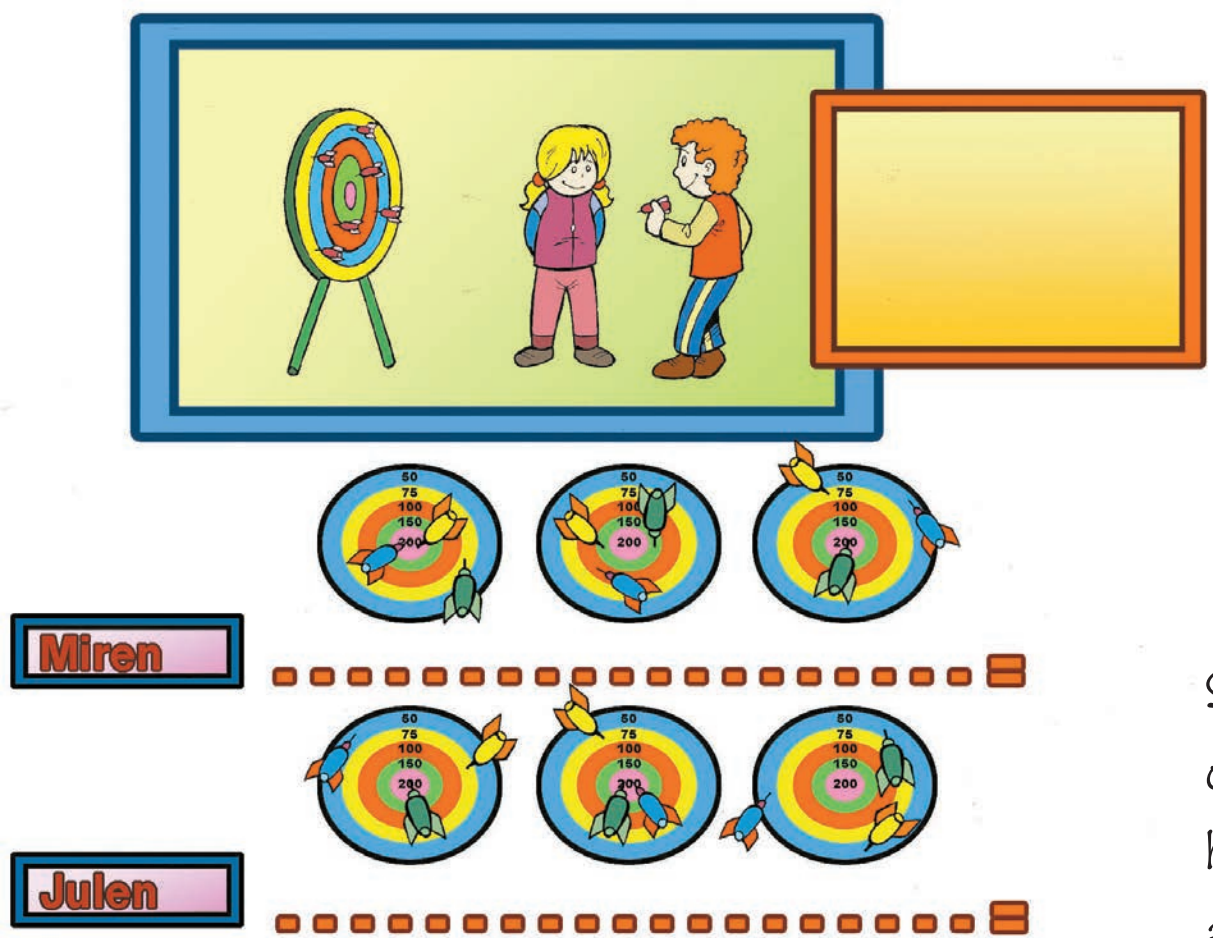

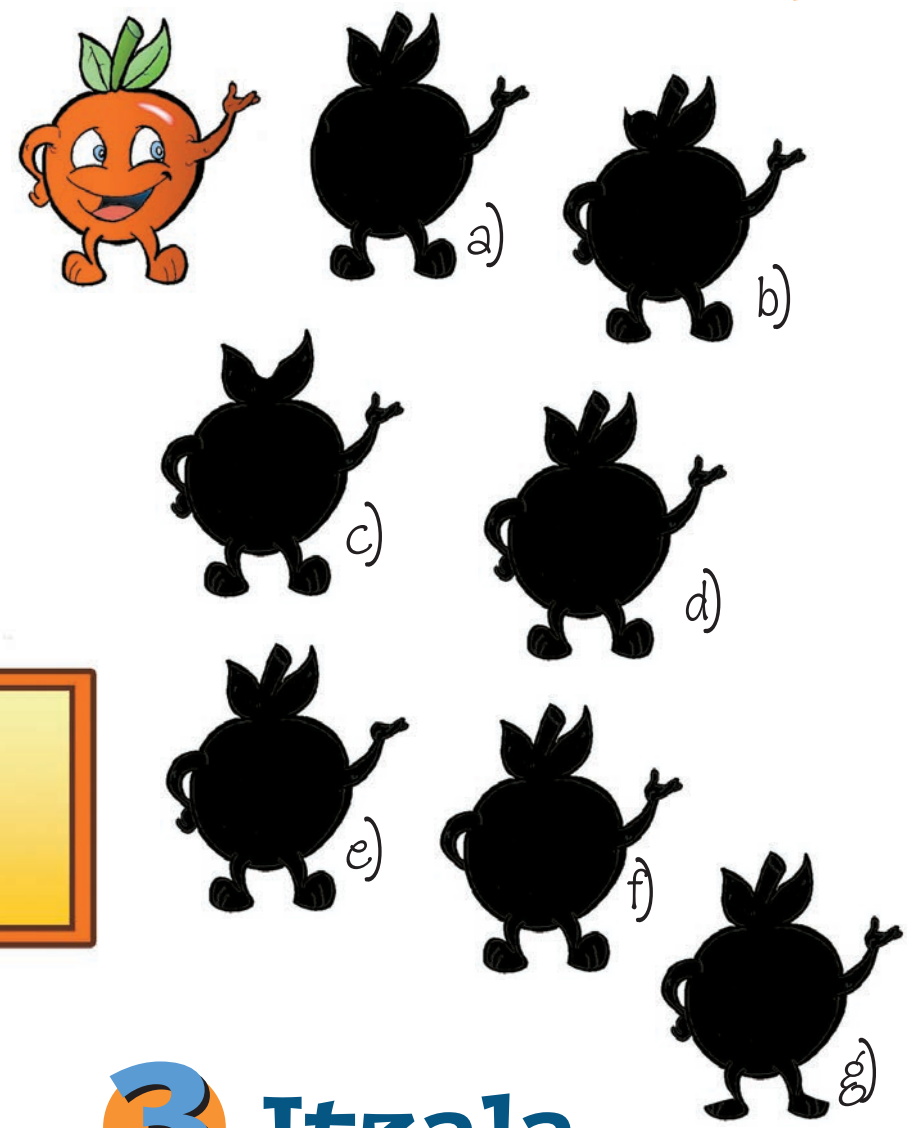

Lehen partida jokatu zutenetik dardoetara zaletu dira Julen eta Miren. Begiratu non sartu diren dardoak, eta kalkulatu lortutako puntuak.

2 Puzzlea

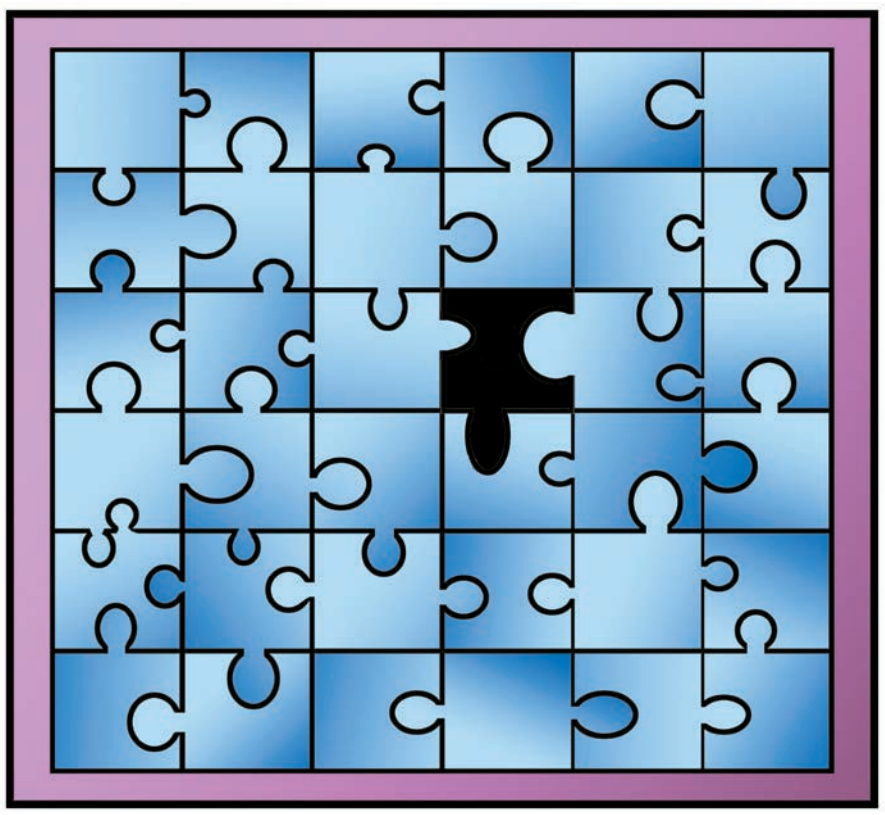

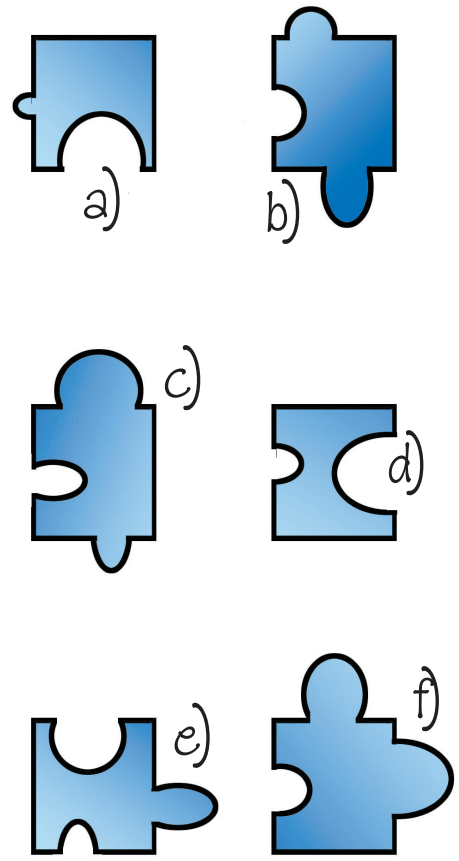

Olentzerori puzzle bat utziko diola opari erabaki du Enekok. Lagunduko al diozu falta zaion zatia bilatzen?

3 Itzala

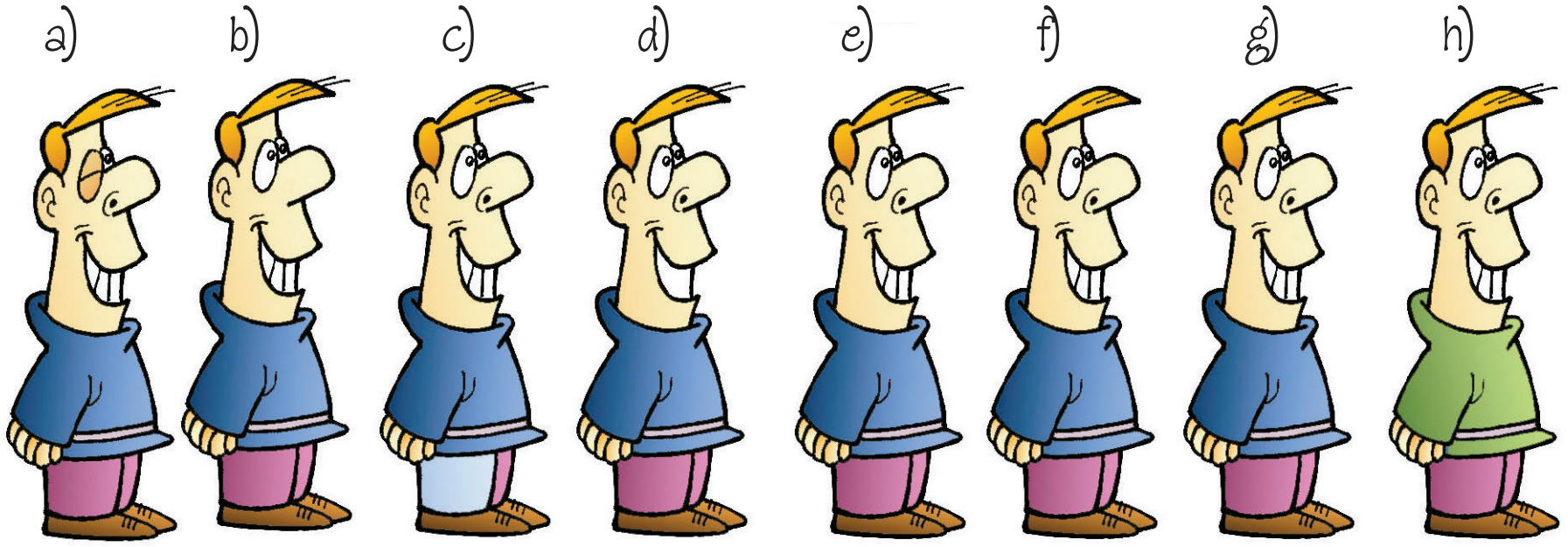

Sagar berritsuak gustuko du eguzkitan egotea. Eguzkia hartzen ari zela hainbat argazki atera dizkiogu. Itzal hauetatik zein da sagarrarena?

-pasak

Erantzunak: **1.-** Mirenek 1.200 puntu egin ditu, eta Julenek 950. **2.-** E. **3.-** D. **4.-** E eta G. **5.-** Behia eta zaldia, txakurra eta txitoa, ardia eta untxia eta txerria eta katua.

4 Bikia

Martin irakaslea marrazten aritu dira ikasleak. Ikasle batek bi marrazki egin ditu, berdin-berdinak. Zein?

5 Lotu bikoteak

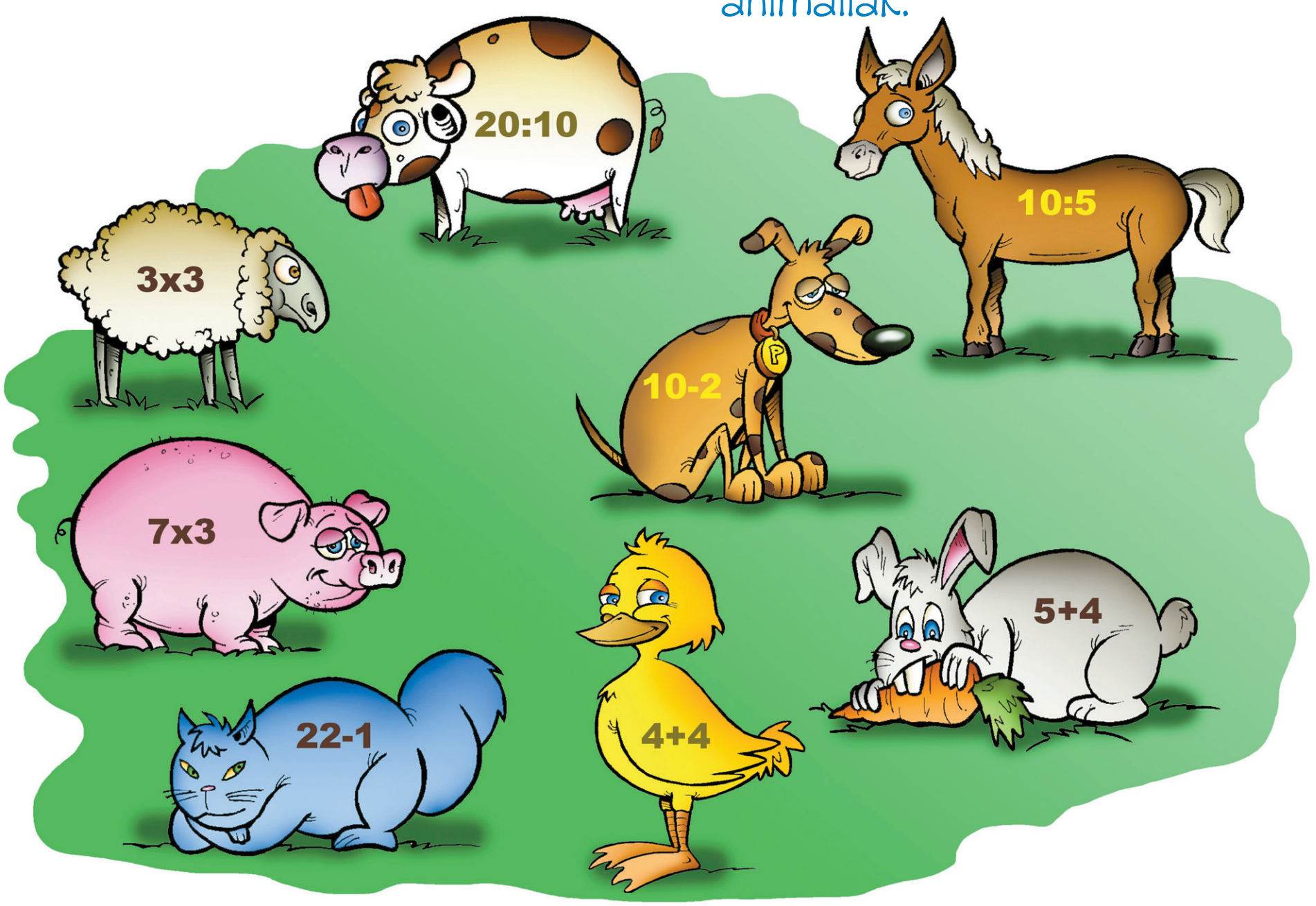

San Tomas azokarako animalien zerrenda egiten ari da Txomin. Egin eragiketak, eta jarri binaka kopuru bereko animaliak.