Denbora-

1 Lotu bikoteak

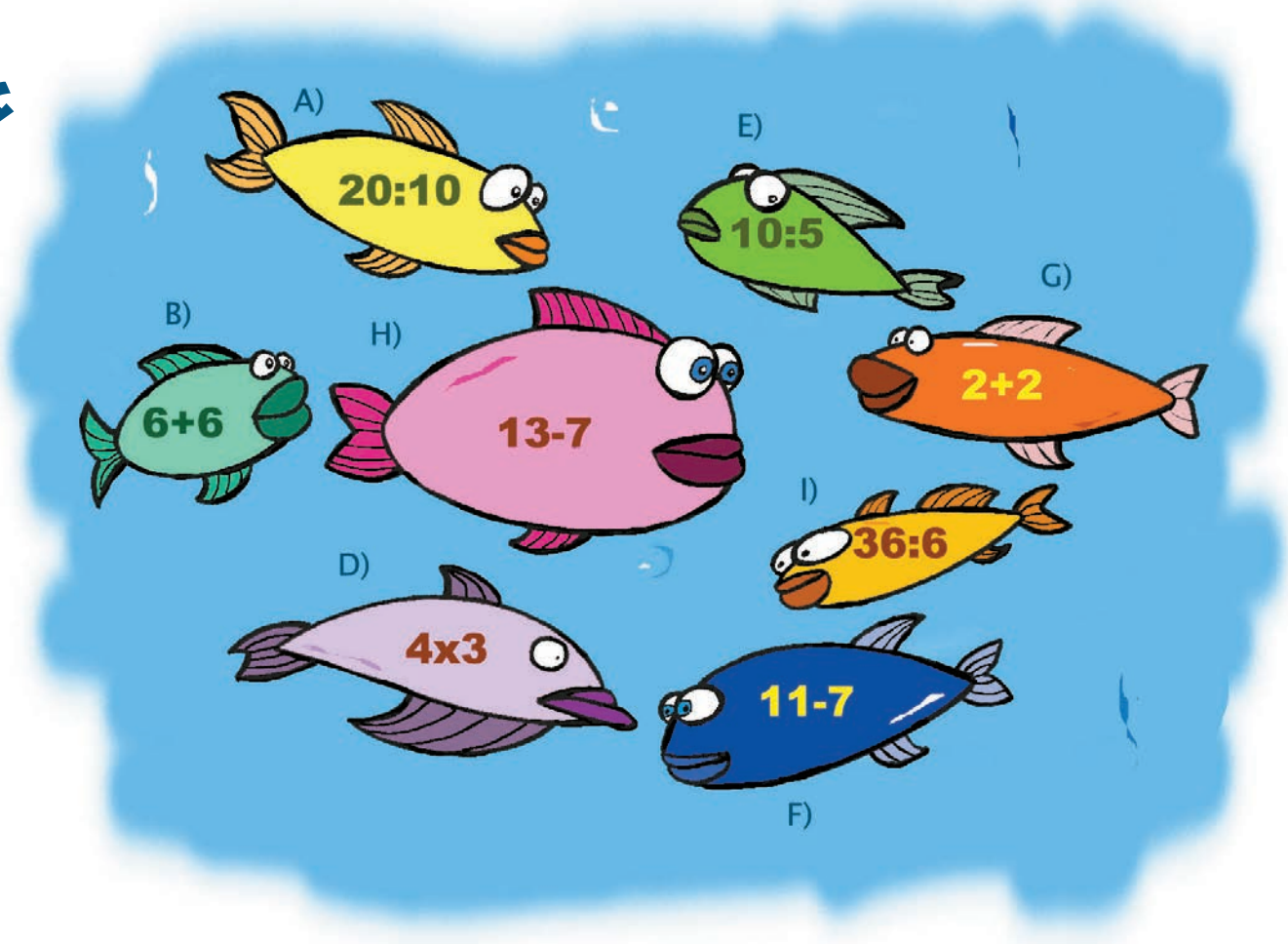

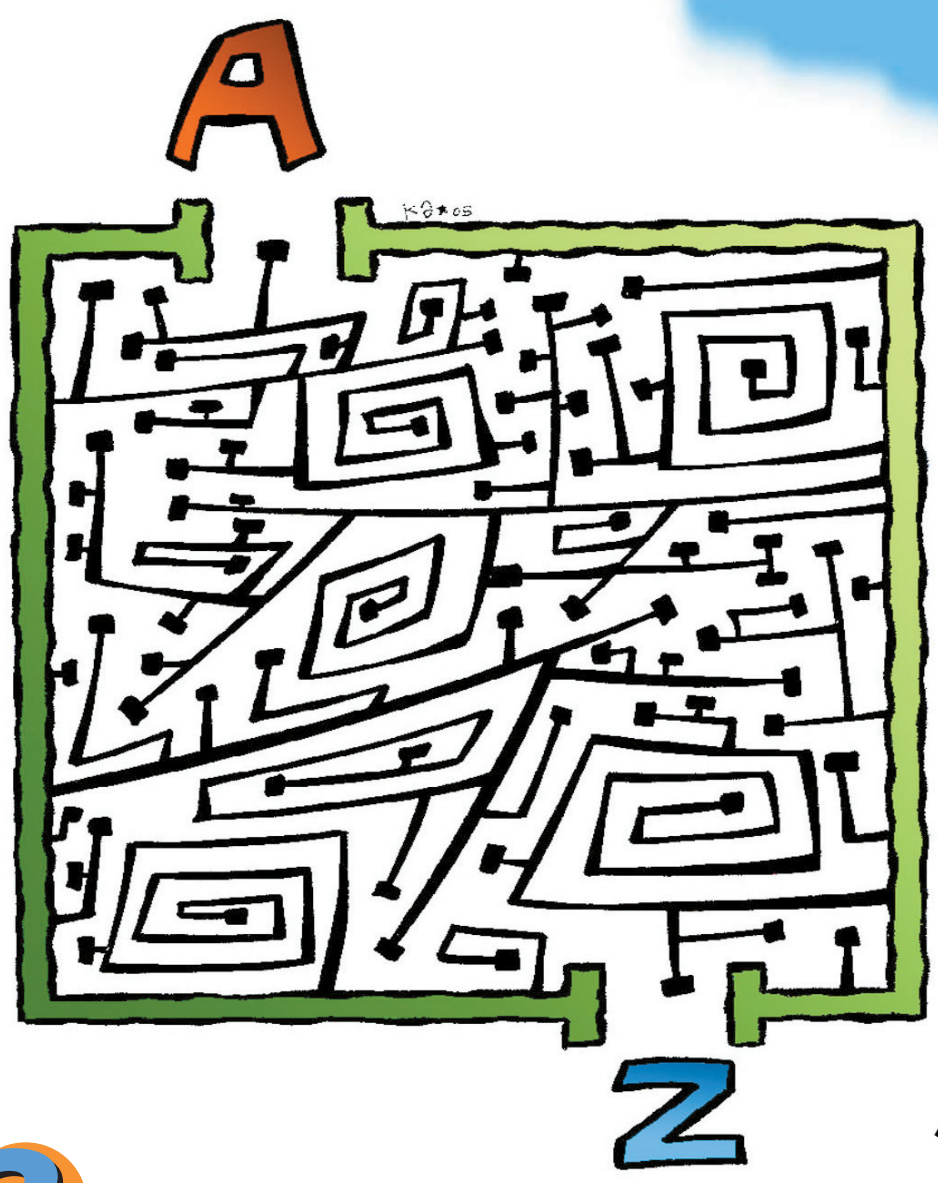

Josunek arrandegian laguntzen dio amari. Haren lana balio bera duten arrainak binaka jartzea da. Lagunduko al diozu zeregin horretan?

2 Sarrailak

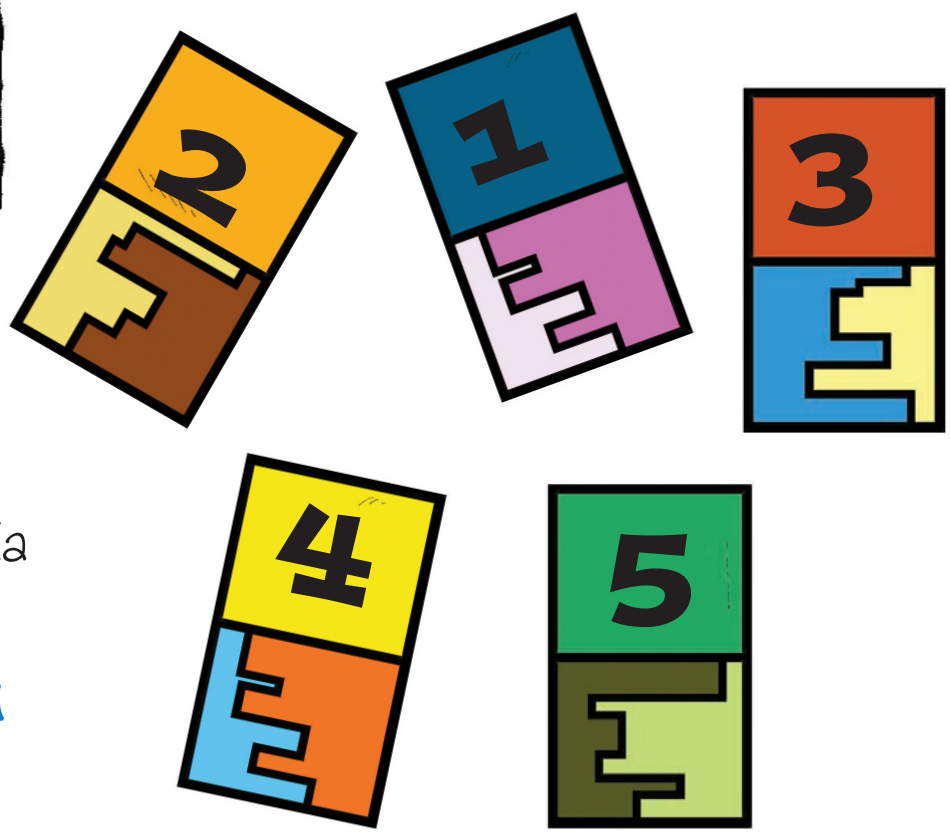

Peruk autoko bi giltza zituen. Giltza guztiak nahasi dituenetik, ordea, ez daki zein diren autoko gitzak. Zein bi giltza dira berdinak?

3 Labirintoa

Z hizkiak hiztegitik alde egin du, eta A haren bila dabil. Nola iristen ote da, baina, Z dagoen lekura? Lagundu iezaiozu A hizkiari bidea topatzen.

-pasak

4 Sagu Jakintsua

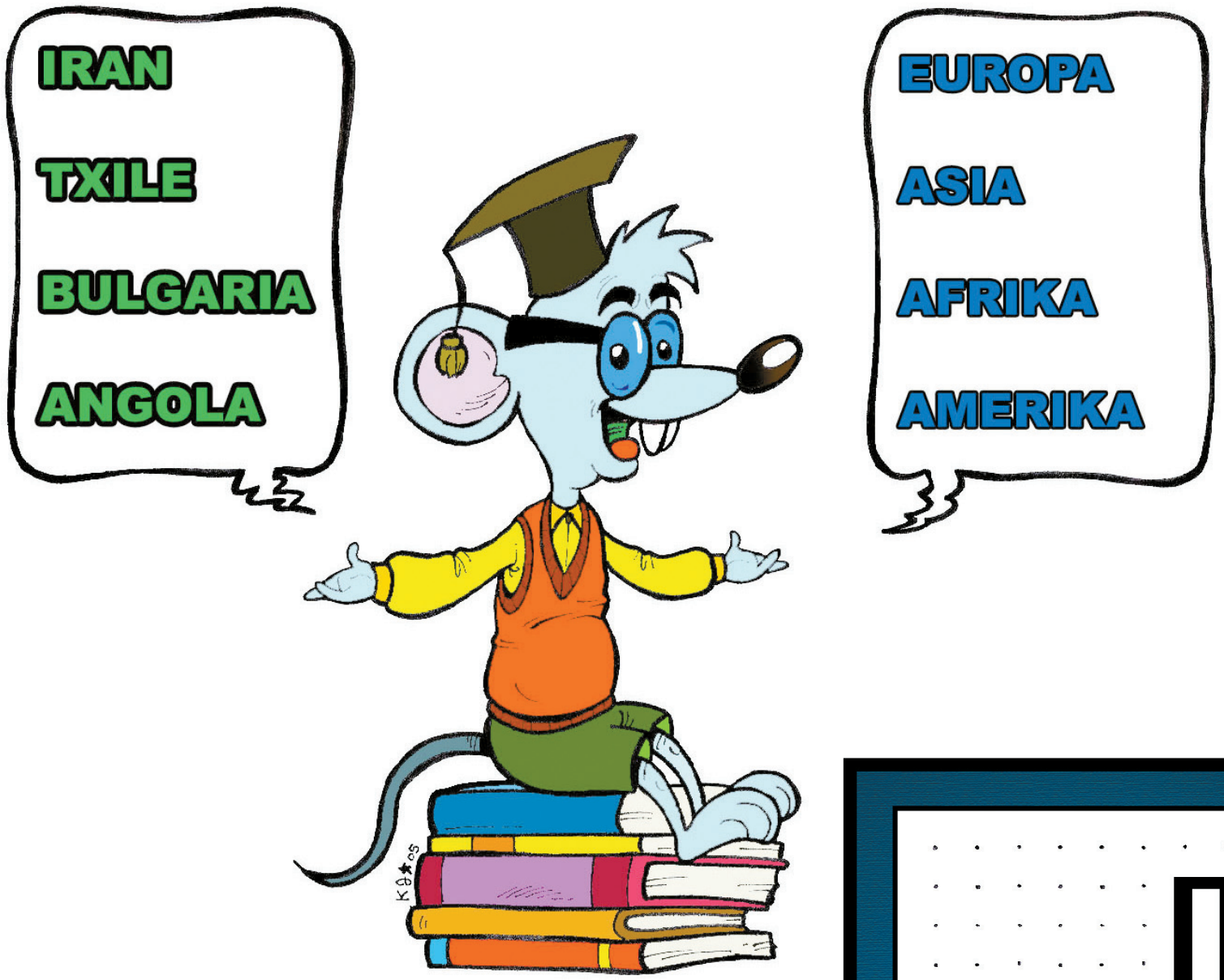

Zer moduz moldatzen zara geografiarekin?
Ea asmatzen duzun herrialde bakoitza zein kontinentetan dagoen?

Erantzunak: **1**.- A-E, H-I, B-D eta G-F. **2**.- 1 eta 4. **4**.- Iran-Asia, Txile-Amerika, Bulgaria-Europa eta Angola-Afrika.

5 Simetriak

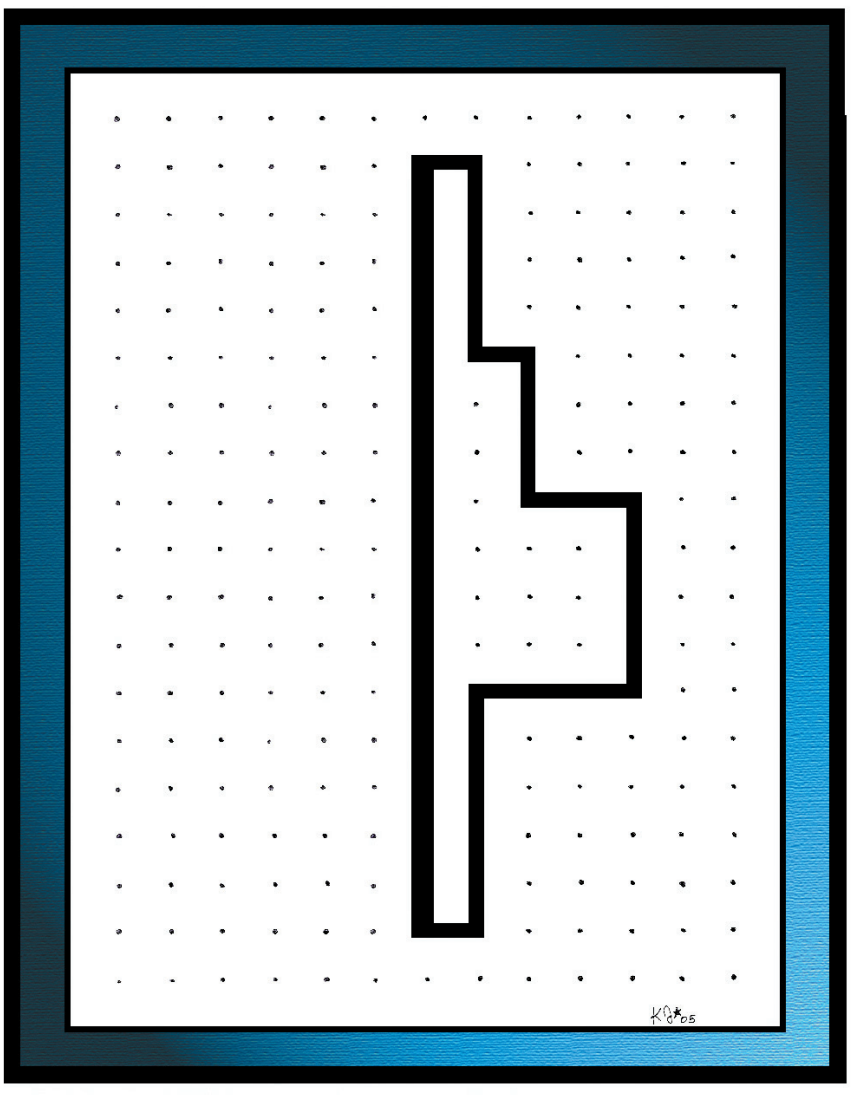

Naiarak gero eta marrazki konplexuagoak egiten ditu. Marrazkiaren erdia ezabatu dugu. Irudia osatzea zure lana da.